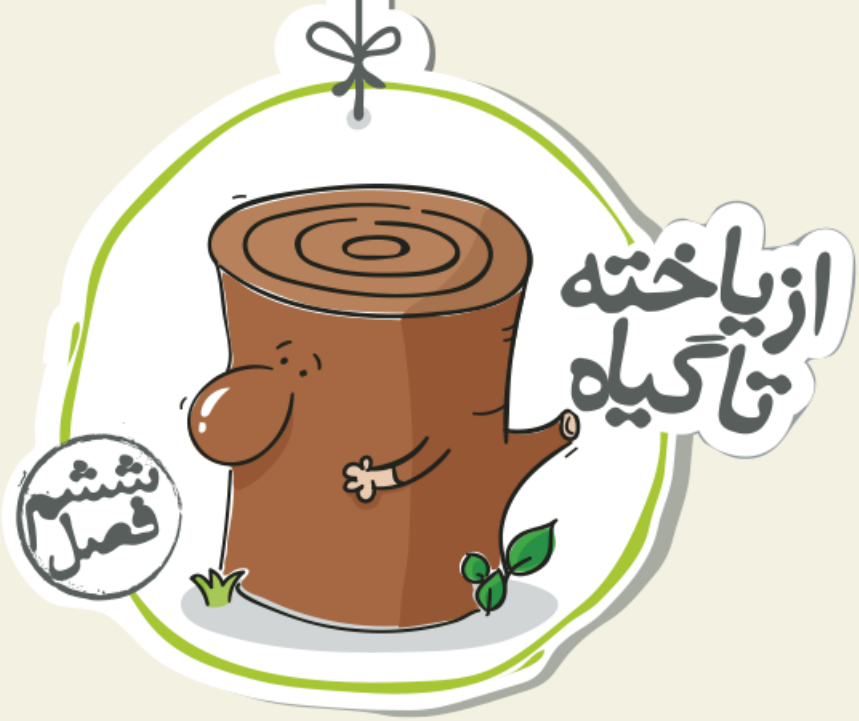

من همیشه فکر می‌کردم وقتی از گیاه‌خواران صحبت می‌شه، در مورد موجوداتی به غیر از انسان‌هاس! اما بزرگ‌تر که شدم دیدم نه بابا ما خودمون از صبحانهٔ صبح تا ناهار و شام شب و میان‌وعده و پیش‌وعده و پس‌وعده و میوه و ... همش داریم گیاه می‌خوریم که!! ... تا این‌که مثل شماها رشتهٔ تجربی رو انتخاب کردم و اومدم سراغ کتاب زیست، دیدم آهان! ما کلاً دو نوع گیاه‌خوار داریم؛ یکی اونی‌که گیاه را سر سفره می‌خوره و یکی هم اونی که بحث‌های گیاهی کتاب درسیش رو حسابی می‌خونه!!! بله بچه‌ها! اولاً که ما از اولش بیشتر گیاه‌خوار بودیم؛ بعدشم که از این به بعد، بازم باید گیاه‌خوار (خوندن مباحث گیاهی) باشیم!!! تو این فصل، **اول** تفاوت‌های یاختهٔ گیاهی با جانوری رو می‌خونیم؛ می‌خونیم که گیاهان دیواره دارند و این دیواره خیلی واسشون مهمه! اون‌قدری که به خاطر کامل تشکیل‌دادنش می‌میرن!! می‌خونیم وجود این دیواره‌س که باعث می‌شه یاخته‌های گیاهی بتونن تو واکوئولشون مقادیر زیادی آب ذخیره کنند ولی یاخته‌های ما نه!!! تو همین گفتار با اندامکی آشنا می‌شید که اگر نبود، دیگه O_2ای نبود! انسانی نبود! معلمی نبود! کلاسی نبود! درسی نبود!! امتحانی نبود!!!

بله سبزدیسه که فرنگیا بهش می‌گن نمی‌دونم چی‌پلاست؟! آهان، کلروپلاست، کلروپلاست و ... چه اسم‌های سختی هم می‌ذارنا!! نه؟!! آخر این گفتار هم با صدای بلند داد می‌زنه محصولات کاملاً گیاهی؛ الزاماً بدون ضرر نیستند، حتی، حتی خیلی از مشکلات مهم جوامع و جوانان، وجود بعضی از همین محصولات اسمشو نبر گیاهی هس!!!

تو **گفتار دوم** با بافت‌های گیاهی آشنا می‌شین، البته می‌خونین که گیاهان سامانهٔ بافتی دارند و اگر جانوران چهار نوع بافت داشتند، گیاهان سه نوع سامانهٔ بافتی دارند که تو هر سامانه می‌تونین چند نوع یاخته پیدا کنین! تو همین گفتار می‌خونین در گیاهان یکی از مهم‌ترین یاخته‌هایش (یعنی آوند چوبی) مانند یاختهٔ مهم بدنمان (یعنی گویچهٔ قرمز) مرده‌اند که اگر نمرده بودند، ما هم زنده نبودیم!! **گفتار سوم** آخرش! در مورد سازش گیاهان با محیط اطرافشون صحبت می‌کنه. اولش! در مورد ساختار (پیکر) گیاه (ساقه، ریشه و ...)، آخرش می‌گه که گیاهان چون نمی‌تونند حرکت کنند، مجبورند با شرایط متغیر محیط، مثل گرما، سرما و خشکی سازش پیدا کنند! مجبورند، می‌فهمی؟!! مجبور!!! اولش هم می‌گه چه تفاوت‌هایی بین ساقه و ریشه وجود داره! می‌گه که گیاه علفی داریم!! چوبی داریم!! سیب داریم!! پرتقال داریم!! و ... راستی! هلوشو بدم؟! آلوشو بدم؟! می‌گه که همهٔ گیاهان گلدار کرهٔ زمین دو دسته‌اند: تک‌لپه و دولپه. پس بذار منم همین جا بهتون بگم، همهٔ مردم کرهٔ زمین سه دسته‌اند: دستهٔ اول! دستهٔ دوم!! دستهٔ سوم!!!

پیش‌گفتار

- در حال حاضر، **نهان‌دانگان** بیشترین گونه‌های گیاهی روی زمین را به خود اختصاص داده‌اند.
- اگرچه گیاهان در جای خود **ثابت‌اند**، ولی **مانند** جانوران به **ماده و انرژی** نیاز دارند و **برخلاف** جانوران، **نمی‌توانند** برای تهیهٔ آن‌ها از جایی به جای دیگر بروند و نیز **نمی‌توانند** با احساس خطر، فرار کرده و یا به دشمن حمله کنند!
- گیاهان توانسته‌اند به محدودیت ثابت و ساکن بودن در محیط غلبه کنند و نیز در محیط‌های متفاوت زندگی کنند!
- گیاهان علاوه بر این‌که منبع غذایی برای انسان‌ها هستند، مواد اولیهٔ صنایع داروسازی و پوشاک را نیز تأمین می‌کنند.

بازهٔ آموزشی ۱

۱ ویژگی‌های یاختهٔ گیاهی

دیوارهٔ یاخته‌ای

- علاوه بر وجود **سبزدیسه** (کلروپلاست) در یاخته‌های گیاهی، **داشتن دیوارهٔ یاخته‌ای** نیز از جمله تفاوت‌های مهم آن‌ها با یاخته‌های جانوری است.
- وجود یاخته، برای **اولین بار** در بافت **چوب‌پنبه** توسط **رابرت هوک** و در زیر میکروسکوپ ابتدایی‌اش کشف و مشاهده شد.
- بافت چوب‌پنبه، از **یاخته‌های مُرده‌ای** تشکیل شده که به صورت مجموعه حفره‌هایی دیده می‌شوند و توسط **دیواره‌هایی** از یکدیگر جدا شده‌اند. این دیواره‌ها که همان **دیوارهٔ یاخته‌ای‌اند** تنها **بخش باقی‌مانده** از یک یاختهٔ گیاهی در بافتی مُرده به شمار می‌آیند.

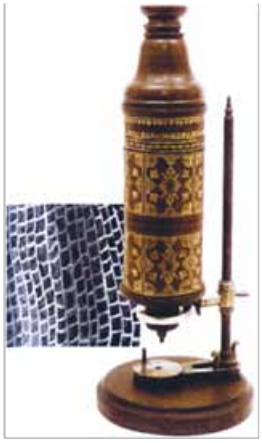

میکروسکوپ ابتدایی رابرت هوک و آن‌چه مشاهده کرد.

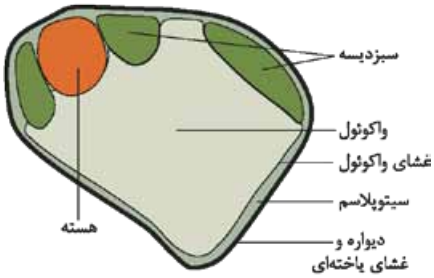

نوعی یاختهٔ گیاهی

تعریف دیواره

در **بافت‌های زندهٔ گیاهی**، به ساختاری می‌گویند که بخشی به نام **پروتوپلاست** را در بر می‌گیرد. پروتوپلاست شامل **غشا**، **سیتوپلاسم** و **هستهٔ** یاختهٔ گیاهی است.

وظایف دیواره
- ۱ حفظ شکل و استحکام یاخته‌ها ⟸ **استحکام پیکر گیاه**
- ۲ کنترل تبادل مواد بین یاخته‌ها
- ۳ جلوگیری از ورود عوامل بیماری‌زا

ساختار دیواره

۱ تیغهٔ میانی
- **نقش**: لایه‌ای که در زمان تقسیم یاختهٔ گیاهی و بعد از تقسیم هسته، سیتوپلاسم را به دو بخش مجزا قسمت می‌کند. ⟸ دو یاختهٔ جدید گیاهی ایجاد می‌شود.
- **جنس**: از ترکیبی به نام **پکتین** ساخته شده که مانند **چسب** عمل می‌کند و دو یاخته را در کنار هم نگه می‌دارد.

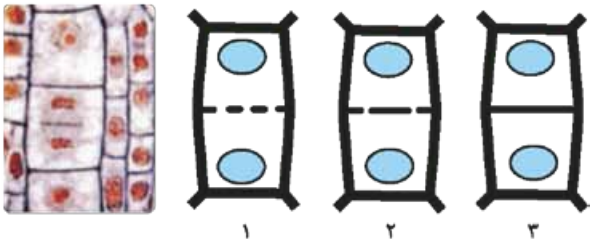

تشکیل تیغهٔ میانی

۲ دیوارهٔ نخستین
- **جنس**: علاوه بر پکتین، **رشته‌های سلولزی** نیز دارد.
- **نقش**: مانند قالبی پروتوپلاست را احاطه می‌کند ولی **مانع رشد** آن **نمی‌شود!**
- **ویژگی**: قابلیت **گسترش و کشش** دارد و همراه با رشد پروتوپلاست و اضافه‌شدن ترکیبات سازندهٔ دیواره، **اندازهٔ** آن نیز **افزایش می‌یابد.**

۳ دیوارو پسین

- **تعریف**: به لایه‌های دیگری می‌گویند که مجموعاً **دیوارهٔ پسین** نام دارند و فقط در **بعضی یاخته‌های** گیاهی روی سطح داخلی دیوارهٔ نخستین ساخته می‌شوند.
- **ویژگی**:
  1. آرایش رشته‌های سلولزی در هر لایه از دیوارهٔ پسین با هم **موازی** بوده، ولی با لایهٔ دیگر **زاویه دارند**. (یعنی هم‌راستا نیستند!)
  2. **استحکام و تراکم** آن از دیوارهٔ نخستین **بیشتر** است.
- **نقش**: دیوارهٔ پسین، علاوه بر ایجاد **استحکام** در یاخته و پیکر گیاه، **مانع از رشد** یاخته می‌شود.

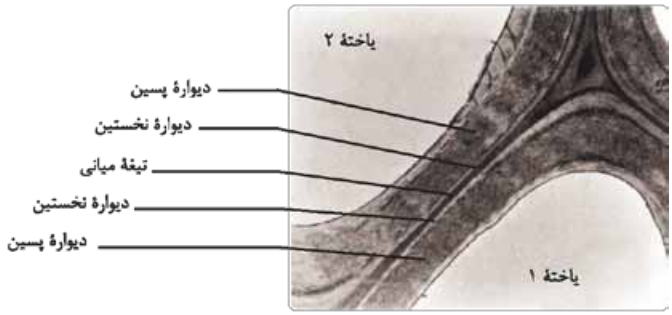

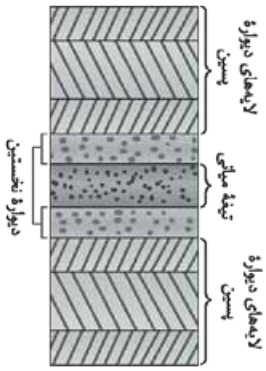

چگونگی تشکیل دیوارهٔ یاخته‌ای. با تشکیل دیواره‌های نخستین و پسین، تیغهٔ میانی از پروتوپلاست دور می‌شود.

از شکل چی می‌فهمیم؟!

1. اگر از خارج به داخل یاخته برویم، لایه‌های دیوارهٔ یاخته‌ای به ترتیب زیر قرار گرفته‌اند:

   تیغهٔ میانی ← دیوارهٔ نخستین ← دیوارهٔ پسین (لایه‌های مختلف)

2. از بین سه لایهٔ دیوارهٔ پسین، لایهٔ وسطی آن نسبت به بقیه ضخیم‌تر است و نیز آرایش مواد سازندهٔ آن با دو لایهٔ دیگر متفاوت است.
3. تیغهٔ میانی، بین دو یاختهٔ گیاهی مجاور فقط یک‌لایه‌ای بوده و مشترک است.
4. بین دو پروتوپلاستِ دو یاختهٔ گیاهی مجاور، حداکثر ۵ و حداقل ۳ لایهٔ مختلف دیوارهٔ یاخته قرار دارد.
5. با تشکیل دیواره‌های نخستین و پسین، فضای داخلی یاخته (سیتوپلاسم) کوچک‌تر می‌شود و پروتوپلاست از تیغهٔ میانی دورتر می‌شود.
   ⟸ نزدیک‌ترین لایه به پروتوپلاست، دیوارهٔ پسین و دورترین لایه، تیغهٔ میانی است.
6. رشته‌های سلولزی درون دیوارهٔ نخستین با هم موازی‌اند، در حالی که در دیوارهٔ پسین با یکدیگر غیرموازی هستند.

۴ پلاسمودسم

- **تعریف**: به کانال‌های ارتباطی سیتوپلاسمی می‌گویند که از یاخته‌ای به یاختهٔ دیگر کشیده شده‌اند.
- **نقش**: عبور مواد مغذی و ترکیبات دیگر از طریق آن از یاخته‌ای به یاختهٔ دیگر کشیده شده‌اند.

۵ لان

- **تعریف**: به مناطقی از دیوارهٔ یاخته‌ای گفته می‌شود که ضخامت دیواره در آن‌جا نازک مانده است.
- **ویژگی**: وجود پلاسمودسم‌ها به فراوانی در آن محل

از شکل چی می‌فهمیم؟!

1. پلاسمودسم‌ها در همه جای دیوارهٔ یاخته‌ای وجود دارند، اما فراوانی آن‌ها در محل لان‌ها بیشتر است.
2. در لان‌ها دیوارهٔ پسین قطعاً وجود ندارد، در حالی که دیوارهٔ نخستین یا اصلاً تشکیل نمی‌شود و یا کم‌تر (نازک‌تر) از سایر بخش‌ها ساخته می‌شود.
3. لان‌ها می‌توانند هم در یاخته‌های گیاهی زنده و هم در یاخته‌های مُرده (دارای دیوارهٔ پسین) وجود داشته باشند.
4. پلاسمودسم‌ها نیز در یاخته‌های مُردهٔ گیاهی وجود ندارند.

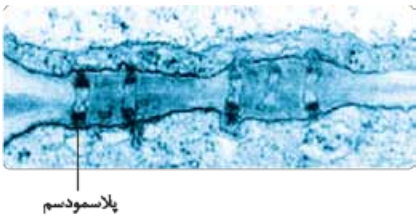

پلاسمودسم با میکروسکوپ الکترونی

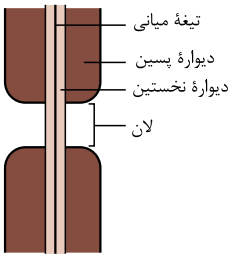

لان در دیوارهٔ یاخته‌ای

واکوئول، محلی برای ذخیره

وجود اندامکی به نام **واکوئول** از ویژگی‌های اختصاصی **یاخته‌های گیاهی** است.

نقش

محل ذخیرهٔ شیرهٔ **واکوئولی** که ترکیبی از **آب** و مواد دیگر است.

فرایند تورژسانس (تورم)

زمان وقوع: هنگامی که مقدار آب در محیط اطراف بیشتر از مقدار آن در داخل یاخته باشد ⟸ ورود آب به درون یاخته

تعریف: در اثر ورود آب به درون یاخته، واکوئول‌ها پرآب و حجیم می‌شوند ⟸ پروتوپلاست حجیم شده و به دیواره فشار وارد می‌کند که به این وضعیت یاخته، **تورژسانس** یا **تورم** می‌گویند.

نقش: موجب استوارماندن اندام‌های غیرچوبی، مانند برگ و گیاهان علفی می‌شود.

یادمون باشه: بعضی یاخته‌های گیاهی، **واکوئول درشتی** دارند که **بیشتر حجم** یاخته را اشغال می‌کند.

فرایند پلاسمولیز

تعریف: هرگاه به علتی آب محیط **کم** باشد، در این حالت، حجم واکوئول **کاهش یافته** و پروتوپلاست **جمع** (چروکیده) می‌شود و از دیوارهٔ یاخته فاصله می‌گیرد؛ به چنین وضعیتی، **پلاسمولیز** می‌گویند.

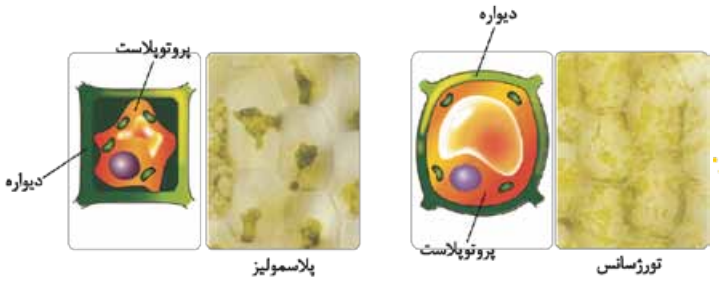

تورژسانس و پلاسمولیز در یاختهٔ گیاهی

یه چیز مهم: اگر پلاسمولیز طولانی‌مدت باشد، پژمردگی (چروکیدگی) گیاه حتی با آبیاری فراوان رفع نمی‌شود و گیاه به دنبال مرگ یاخته‌هایش می‌میرد!

از شکل چی می‌فهمیم؟!

۱ در فرایندهای تورژسانس و پلاسمولیز، بیشترین تغییر حجم مربوط به واکوئول درشت مرکزی است که بیشتر حجم یاختهٔ گیاهی را اشغال می‌کند!

۲ در هنگام پلاسمولیز، غشای یاخته‌ای در محل پلاسمودسم‌ها هنوز به دیوارهٔ یاخته‌ای باقی مانده است!

یادمون باشه: ۱ آب براساس اسمز می‌تواند از غشای پروتوپلاست و واکوئول، آزادانه و بدون صرف انرژی عبور کند. ۲ غشای واکوئول، مانند غشای یاخته، ورود و خروج مواد از آن را کنترل می‌کند. ۳ یاخته‌های گیاه براساس تفاوت فشار اسمزیِ پروتوپلاست و محیط اطراف، یا به حالت تورژسانس و یا به حالت پلاسمولیز درمی‌آیند ⟸ این دو فرایند، موجب تغییر در اندازه و وزن بافت گیاهی می‌شوند.

فعالیت (صفحهٔ ۸۲ کتاب درسی)

پاسخ: الف) مقداری نمک را با حجم ۱۰ میلی‌لیتر در ظرفی می‌ریزیم و سپس، ۹۰ میلی‌لیتر آب‌مقطر به آن اضافه می‌کنیم. به این ترتیب، یک محلول نمک ۱۰درصدی با فشار اسمزی بالا به دست می‌آید.

یک قطعه روپوست پیاز را برش می‌زنیم و آن را در آب‌مقطر قرار می‌دهیم، می‌بینیم که دچار تورژسانس می‌شود؛ زیرا فشار اسمزی درون یاخته‌های پیاز بیشتر از محیط اطراف است؛ پس آب وارد یاخته‌ها می‌شود و واکوئول‌ها حجیم می‌شوند.

اما قطعهٔ روپوست پیازی که درون محلول آب‌نمک قرار می‌گیرد پلاسمولیز می‌شود؛ زیرا فشار اسمزی درون یاخته‌های روپوست کم‌تر از محیط اطراف است؛ پس آب از واکوئول‌ها خارج شده و به محیط اطراف یاخته‌ها می‌رود و پروتوپلاست یاخته‌ها جمع و چروکیده می‌شود.

در طراحی این آزمایش برای تغییر در اندازه یا وزن بافت گیاهی، باید براساس روش علمی، گروه شاهد (گواه) و گروه‌های تیمار داشته باشیم. ظرف آب معمولی را به عنوان شاهد و ظرف‌های آب‌مقطر و محلول نمک را به عنوان تیمار در نظر می‌گیریم.

ابتدا قطعات مساوی (از نظر اندازه و وزن) از روپوست پیاز را در هر سه ظرف قرار می‌دهیم. همهٔ شرایط لازم برای انجام آزمایش برای هر سه ظرف باید یکسان باشد. در ابتدای آزمایش، اندازه و وزن هر قطعه را یادداشت می‌کنیم. پس از مدت‌زمانی که قطعات پیاز در سه ظرف باقی ماندند و فرایند اسمز بر روی آن‌ها انجام گرفت، دوباره اندازه و وزن قطعات را بررسی می‌کنیم.

نتیجهٔ نهایی: اگرچه در ظرف شاهد، مقدار کمی کاهش اندازه و وزن بافت پیاز را داریم، ولی در ظرف آب‌مقطر به علت ورود آب به قطعهٔ پیاز، اندازه و وزن بافت افزایش می‌یابد و در ظرف محلول نمک، به علت پلاسمولیز شدید و خروج آب از قطعهٔ پیاز، کاهش اندازه و وزن بافت را مشاهده می‌کنیم.

- در واکوئول علاوه بر آب، ترکیبات **پروتئینی** (مانند گلوتن)، **اسیدی** و **رنگی** (مانند آنتوسیانین) ذخیره می‌شود.
- **آنتوسیانین**، یک ترکیب رنگی است که در ریشهٔ **چغندر قرمز**، برگ **کلم بنفش** و میوه‌هایی مانند **پرتقال توسرخ** به فراوانی یافت می‌شود. جالب است بدانید که رنگ آنتوسیانین در **pHهای متفاوت** تغییر می‌کند.
- **گِلوتن** یک ترکیب **پروتئینی** است که در واکوئول یاخته‌های **گندم** و **جو** ذخیره می‌شود و برای **رشد و نمو رویان** به مصرف می‌رسد.

فعالیت (صفحهٔ ۸۳ کتاب درسی)

پاسخ: برگ کلم بنفش در آب با درجهٔ حرارت طبیعی، معمولاً تغییری در رنگ آب ایجاد نمی‌کند، زیرا غشای یاخته و غشای واکوئول مانع از خروج رنگ‌ها از یاخته‌های گیاهی می‌شوند؛ اما جوشاندن برگ، باعث مرگ یاختهٔ گیاهیِ برگ کلم و تخریب غشای آن می‌شود؛ بنابراین مواد رنگی به داخل آب آزاد شده و رنگ آب را به رنگ بنفش تغییر می‌دهند.

سؤال‌های امتحانی

پرسش‌های جای خالی

۱- امروزه ..... بیشترین گونه‌های گیاهی روی زمین را تشکیل می‌دهند. این گیاهان گرچه در جای خود ثابت‌اند؛ اما مانند جانوران به ..... و ..... نیاز دارند.

۲- ..... در بافت‌های زندهٔ گیاه، بخشی به نام پروتوپلاست را در بر می‌گیرد. پروتوپلاست شامل غشا، ..... و ..... است.

۳- در تقسیم یاختهٔ گیاهی بعد از تقسیم ....., لایه‌ای به نام ..... تشکیل می‌شود.

۴- ..... و ..... دیگر می‌توانند از راه پلاسمودسم‌ها از یاخته‌ای به یاختهٔ دیگر بروند. پلاسمودسم‌ها در مناطقی از دیواره به نام لان، ..... وجود دارند.

۵- گلوتن یکی از پروتئین‌هایی است که در ..... ذخیره می‌شود، این ماده در گندم و جو ذخیره می‌شود و برای رشد و نمو ..... به مصرف می‌رسد.

۶- به‌جز آب، واکوئول محل ذخیرهٔ ترکیبات ....., اسیدی و ..... است.

عبارت‌های مرتبط

۷- در جدول زیر، هر یک از گزاره‌ها با یکی از واژه‌ها ارتباط منطقی دارد. شمارهٔ واژهٔ مرتبط را داخل ☐ بنویسید. *(توجه: یک واژه اضافی است.)*

واژه	گزاره
۱) پلاسمولیز	☐ الف) مانع از رشد یاخته می‌شود.
۲) استحکام یاخته‌ها	☐ ب) از یاخته‌های مرده تشکیل شده است.
۳) بافت چوب‌پنبه	☐ پ) از کارهای دیوارهٔ یاخته‌ای است.
۴) دیوارهٔ پسین	☐ ت) سیتوپلاسم را به دو بخش تقسیم می‌کند.
۵) تیغهٔ میانی	☐ ث) در مناطقی از دیواره به نام لان، به فراوانی وجود دارند.
۶) پلاسمودسم	

پرسش‌های درست-نادرست

درستی یا نادرستی جملات زیر را مشخص کنید. (در جملات نادرست، زیر عبارت‌های غلط خط کشیده و درست آن‌ها را بنویسید.)

۸- تورژسانس سبب افزایش و پلاسمولیز سبب کاهش وزن گیاه می‌شود. ☐ (.....)

۹- همهٔ یاخته‌های گیاهی دارای واکوئول هستند. ☐ (.....)

۱۰- آنتوسیانین یکی از ترکیبات رنگی است که در پلاست ذخیره می‌شود. (.....)

۱۱- در یاخته‌های زنده‌ای که دیوارهٔ پسین دارند، غشای یاخته‌ای با دیوارهٔ نخستین در تماس است. (.....)

۱۲- تیغهٔ میانی، نخستین دیواره‌ای است که تشکیل می‌شود و از همه پیرتر است. (.....)

۱۳- در یاخته‌هایی که دیوارهٔ پسین دارند، در برخی نقاطِ دیواره، دیوارهٔ پسین وجود ندارد. (.....)

۱۴- برخی یاخته‌های گیاهی تعداد زیادی واکوئول درشت دارند. (.....)

۱۵- گلوتن در گیاهان دولپه ذخیره می‌شود. (.....)

پرسش‌های تصویری

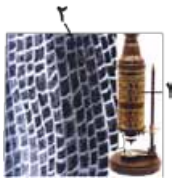

۱۶- با توجه به تصویر روبه‌رو، الف) شمارهٔ (۱) چه وسیله‌ای را نشان می‌دهد؟

ب) شمارهٔ (۲) را نام‌گذاری کنید.

پ) تنها بخش باقی‌مانده در آن‌چه شمارهٔ (۲) نشان می‌دهد، چیست؟

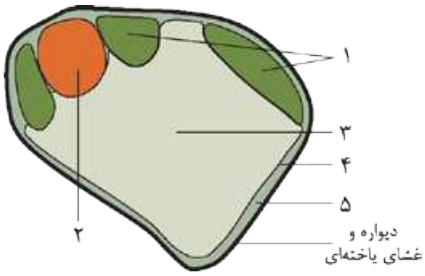

۱۷- با توجه به شکل روبه‌رو، الف) اجزای شماره‌گذاری‌شده را نام‌گذاری کنید.

۱- ..... ۲- .....

۳- ..... ۴- .....

۵- .....

ب) کاهش حجم کدام مورد باعث جمع‌شدن پروتوپلاست می‌شود؟

پ) کدام مورد در شکل‌دادن به یاختهٔ گیاهی نقش دارد؟

ت) در کدام شماره یا شماره‌ها اطلاعات وراثتی یاخته قرار دارد؟

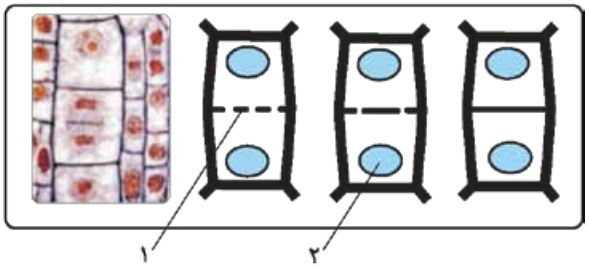

۱۸- با توجه به شکل روبه‌رو، الف) اجزای شماره‌گذاری‌شده را نام‌گذاری کنید.

۱- ..... ۲- .....

ب) این شکل چه فرایندی را نشان می‌دهد؟

پ) جنس شمارهٔ ۱ از چیست؟

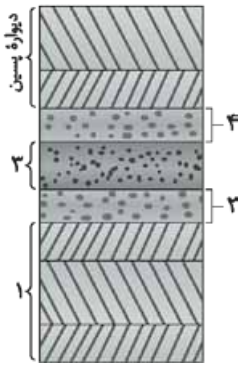

۱۹- با توجه به شکل روبه‌رو، الف) این شکل چه ساختاری را نشان می‌دهد؟

ب) اجزای شماره‌گذاری‌شده را نام‌گذاری کنید.

۱- .....

۲- .....

۳- .....

۴- .....

پ) شمارهٔ ۲ چه پلی‌ساکاریدی دارد؟

ت) کدام شماره یا شماره‌ها مانند قالبی پروتوپلاست را در بر می‌گیرد؟

ث) کدام شماره مانند چسب عمل می‌کند؟

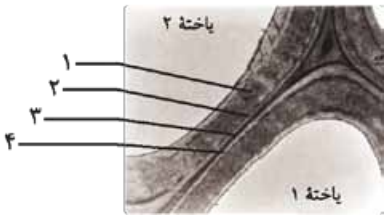

۲۰-

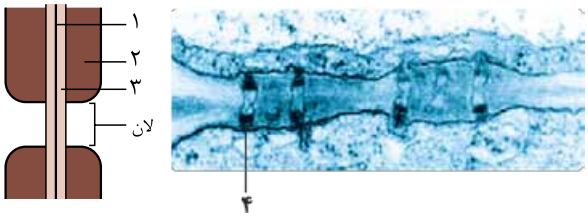

با توجه به شکل روبه‌رو، الف) این شکل چه ساختاری را نشان می‌دهد؟

ب) اجزای شماره‌گذاری‌شده را نام‌گذاری کنید.

۱- ..... ۲- .....

۳- ..... ۴- .....

پ) کدام شماره دیرتر از بقیه تشکیل می‌شود؟

ت) کدام شماره به غشای یاخته‌ای نزدیک‌تر است؟

ث) کدام شماره مانع از رشد یاخته می‌شود؟

۲۱-

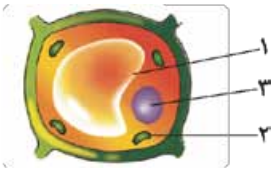

با توجه به تصویر روبه‌رو، الف) اجزای شماره‌گذاری‌شده را نام‌گذاری کنید.

۱- ..... ۲- .....

۳- ..... ۴- .....

ب) تصویر (الف) با چه نوع میکروسکوپی گرفته شده است؟

پ) مواد غذایی از طریق کدام شماره از یاخته‌ای به یاختهٔ دیگر می‌روند؟

۲۲-

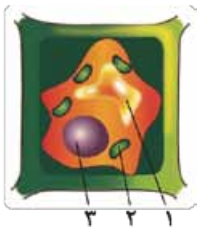

با توجه به شکل روبه‌رو، الف) این شکل چه فرایندی را نشان می‌دهد؟

ب) اجزای شماره‌گذاری‌شده را نام‌گذاری کنید.

۱- ..... ۲- ..... ۳- .....

پ) مایع موجود در شمارهٔ (۱) چه نام دارد؟

۲۳- با توجه به شکل روبه‌رو، الف) این شکل چه فرایندی را نشان می‌دهد؟

ب) اجزای شماره‌گذاری‌شده را نام‌گذاری کنید.

۱- .....

۲- .....

۳- .....

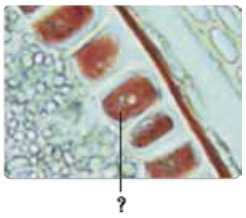

۲۴- با توجه به تصویر روبه‌رو، الف) یاخته‌ای که با علامت سؤال «؟» نشان داده شده است، چه ماده‌ای را در خود ذخیره می‌کند؟

ب) این شکل می‌تواند مربوط به چه گیاهی باشد؟

پرسش‌های تشریحی

به پرسش‌های زیر پاسخ کوتاه دهید.

۲۵- گلوتن به چه منظوری در گیاه مصرف می‌شود؟

۲۶- هنگامی که تورژسانس اتفاق می‌افتد، فشار اسمزی محیط چگونه است؟

۲۷- حالت تورم یاخته‌ها در بافت‌های گیاهی چه مزیتی دارد؟

به پرسش‌های زیر پاسخ کامل دهید.

۲۸- به پرسش‌های زیر در رابطه با یاختهٔ گیاهی پاسخ دهید.

الف) دو تفاوت آن را با یاختهٔ جانوری بیان کنید. ب) دیوارهٔ آن در بافت‌های زندهٔ گیاه، چه بخشی را در بر می‌گیرد؟

پ) در تقسیم این یاخته، سیتوپلاسم چگونه به دو بخش تقسیم می‌شود؟

۲۹- ترتیب زمانی تشکیل دیواره در گیاهان را بنویسید.

۳۰- در رابطه با دیوارهٔ یاخته‌ای به سؤالات زیر پاسخ دهید.

الف) دو وظیفهٔ آن را بنویسید. ب) دو ماده‌ای را که در دیوارهٔ نخستین وجود دارد، نام ببرید.

پ) آیا دیوارهٔ نخستین مانع رشد پروتوپلاست می‌شود؟ علت پاسخ خود را توضیح دهید.

۳۱- در مورد دیوارهٔ پسین به سؤالات زیر پاسخ دهید.

الف) این نوع دیواره را تعریف کنید.

ب) استحکام و تراکم این دیواره نسبت به دیوارهٔ نخستین کم‌تر است یا بیشتر؟ علت را توضیح دهید.

پ) این دیواره را از نظر ضخامت و ساختار لایه‌ها توصیف کنید.

۳۲- الف) پلاسمودسم را تعریف کنید. ب) در چه مناطقی، پلاسمودسم به فراوانی یافت می‌شود؟

۳۳- لان را تعریف کنید.

۳۴- تورژسانس را تعریف کنید.

۳۵- الف) پلاسمولیز را تعریف کنید. ب) در صورتی که پلاسمولیز طولانی‌مدت شود، چه اتفاقی می‌افتد؟

پرسش‌های چندگزینه‌ای

۳۶- آنتوسیانین در ..... چغندر قرمز، کلم بنفش و میوه‌هایی مانند پرتقال توسرخ، به مقدار ..... وجود دارد.

۱) ریشهٔ / فراوانی ۲) ساقهٔ / کمی

۳۷- رنگ آنتوسیانین در pHهای متفاوت ..... است.

۱) متغیر ۲) ثابت

۳۸- بعضی یاخته‌های گیاهی واکوئول درشتی دارند که ..... حجم یاخته را اشغال می‌کند.

۱) بیشتر ۲) همهٔ

۳۹- در کدام گزینه هر دو مورد ذکرشده بین یاخته‌های زندهٔ گیاهی و جانوری مشترک نیست؟

۱) کلروپلاست و پروتوپلاست ۲) دیوارهٔ یاخته‌ای و پروتوپلاست ۳) غشای یاخته‌ای و سیتوپلاسم ۴) دیوارهٔ یاخته‌ای و کلروپلاست

۴۰- کدام‌یک از موارد زیر درست است؟

۱) همهٔ یاخته‌های گیاهی دارای پروتوپلاست و دیوارهٔ یاخته‌ای هستند.

۲) رابرت هوک برای اولین بار توانست دیوارهٔ یاخته‌ها در بافت‌های مختلف را ببیند.

۳) نقش کنترلی غشای یاخته‌ای نسبت به دیوارهٔ یاخته‌ای در کنترل مواد، بیشتر است.

۴) پکتین فقط در دیوارهٔ نخستین دیده می‌شود.

۴۱- کدام گزینه در مورد دیوارهٔ پسین درست است؟

۱) دورترین لایه به غشای یاخته‌ای است. ۲) در هر سمت تیغهٔ میانی یاختهٔ بالغ می‌تواند دارای سه لایه باشد.

۳) در هر لایهٔ آن، رشته‌های سلولزی نسبت به هم زاویه‌دارند. ۴) در همهٔ یاخته‌های گیاهی تشکیل می‌شود.

۴۲- در محل لان ..... و ..... بر خلاف ..... وجود دارد.

۱) دیوارهٔ پسین ـ غشای یاخته‌ای ـ دیوارهٔ نخستین ۲) تیغهٔ میانی ـ دیوارهٔ نخستین ـ دیوارهٔ پسین

۳) دیوارهٔ پسین ـ دیوارهٔ نخستین ـ تیغهٔ میانی ۴) غشای یاخته‌ای ـ دیوارهٔ پسین ـ تیغهٔ میانی

۴۳- چند گزینه عبارت روبه‌رو را به شکل درستی تکمیل می‌کند؟ «نمی‌توان گفت ..... .»

الف) یاخته‌هایی که دیوارهٔ پسین تشکیل نمی‌دهند، لان ندارند **ب) لان‌های یک یاخته روبه‌روی لان‌های یاخته مجاور قرار می‌گیرند**

پ) یاخته‌های مرده فاقد کانال‌های پلاسمودسمی هستند **ت) دیوارهٔ پسین بین غشا و دیوارهٔ نخستین ساخته می‌شود**

۱) ۱ ۲) ۲ ۳) ۳ ۴) ۴

۴۴- کدام گزینه ترتیب لایه‌های بین دو یاختهٔ گیاهی را به شکل کامل و درست، نشان می‌دهد؟

۱) غشا ـ سیتوپلاسم ـ دیوارهٔ پسین ـ دیوارهٔ نخستین ـ تیغهٔ میانی ـ دیوارهٔ نخستین ـ دیوارهٔ پسین ـ غشا ـ سیتوپلاسم

۲) سیتوپلاسم ـ غشا ـ دیوارهٔ پسین ـ دیوارهٔ نخستین ـ تیغهٔ میانی ـ دیوارهٔ نخستین ـ دیوارهٔ پسین ـ غشا ـ سیتوپلاسم

۳) تیغهٔ میانی ـ دیوارهٔ نخستین ـ دیوارهٔ پسین ـ غشا ـ تیغهٔ میانی ـ دیوارهٔ نخستین ـ دیوارهٔ پسین

۴) دیوارهٔ پسین ـ دیوارهٔ نخستین ـ تیغهٔ میانی ـ دیوارهٔ پسین ـ دیوارهٔ نخستین ـ تیغهٔ میانی ـ سیتوپلاسم

۴۵- کدام گزینه، جملهٔ زیر را در مورد یاخته‌هایی که دیوارهٔ پسین دارند، درست تکمیل می‌کند؟

«دیوارهٔ ..... از سمت ..... با ..... و از سمت ..... با ..... در تماس است.»

۱) پسین ـ داخل ـ غشای یاخته‌ای ـ خارج ـ دیوارهٔ نخستین ۲) نخستین ـ داخل ـ تیغهٔ میانی ـ خارج ـ دیوارهٔ پسین

۳) نخستین ـ خارج ـ غشای یاخته‌ای ـ داخل ـ دیوارهٔ پسین ۴) پسین ـ خارج ـ غشای یاخته‌ای ـ داخل ـ دیوارهٔ نخستین

۴۶- می‌توان گفت: «فرایند ..... باعث ..... و ..... سبب ..... وزن گیاه می‌شود.»

۱) تورژسانس ـ کاهش ـ پلاسمولیز ـ افزایش ۲) پلاسمولیز ـ کاهش ـ تورژسانس ـ افزایش

۳) تورژسانس ـ افزایش ـ پلاسمولیز ـ تثبیت ۴) پلاسمولیز ـ افزایش ـ تورژسانس ـ تثبیت

۴۷- در صورتی که برگ کلم بیش از چند دقیقه در آب ..... قرار گیرد، ..... .

۱) معمولی ـ درجهٔ زیادی از پلاسمولیز را نشان دهد ۲) جوش ـ نفوذپذیری انتخابی غشای یاخته‌ای از بین نمی‌رود

۳) معمولی ـ قطعاً غشای یاخته‌ها از بین می‌رود ۴) جوش ـ قطعاً رنگ آب بنفش می‌شود

بازهٔ آموزشی ۲

رنگ‌ها در گیاهان

انواعی از رنگ‌ها در گیاهان دیده می‌شود که بعضی از آن‌ها به علت وجود **مواد رنگی در واکوئول** است؛ در حالی که وجود **رنگ زرد یا نارنجی** در ریشهٔ هویج و **رنگ قرمز** در میوهٔ گوجه‌فرنگی مربوط به وجود **ترکیبات رنگی** در واکوئول‌ها نمی‌شود! بلکه به علت وجود همین ترکیبات رنگی در اندامک دیگری به نام **رنگ‌دیسه** (کروموپلاست) در یاخته‌های گیاهی است.

تعریف دیسه (پلاست)

اندامکی سیتوپلاسمی که وجود آن از **ویژگی‌های** یاخته‌های گیاهی است و انواعی از آن در گیاهان وجود دارد.

انواع دیسه (پلاست)

۱ **سبزدیسه (کلروپلاست)**: حاوی مقدار فراوانی **سبزینه** است، به همین علت گیاهان، **سبز** دیده می‌شوند.

۲ **رنگ‌دیسه (کروموپلاست)**: نوعی دیسه که رنگیزه‌های **کاروتنوئیدها** در آن ذخیره می‌شوند؛ مثلاً رنگ‌دیسه‌ها در یاخته‌های ریشهٔ گیاه هویج، مقدار فراوانی **کاروتن** نارنجی رنگ دارند.

۳ **نشادیسه (آمیلوپلاست)**: به دیسه‌های **فاقد رنگیزه‌ای** می‌گویند که در یاخته‌های بخش خوراکی **سیب‌زمینی**، به مقدار فراوانی **نشاسته** ذخیره می‌کنند.

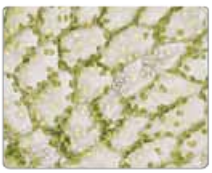
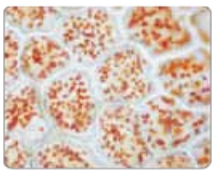
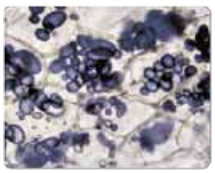

الف) یاخته‌های دارای سبزدیسه ب) رنگ‌دیسه پ) نشادیسه

دیسه در یاخته‌های گیاهان

یه چیز مهم: ترکیبات رنگی موجود در واکوئول‌ها و رنگ‌دیسه‌ها، **پاداُکسنده** (آنتی‌اکسیدان) هستند. ترکیبات پاداُکسنده در **پیشگیری از سرطان** و نیز **بهبود کارکرد مغز** نقش مثبتی دارند.

ذخیرهٔ نشاسته، هنگام رویش جوانه‌های سیب‌زمینی، برای رشد جوانه‌ها و تشکیل پایه‌های جدید از گیاه سیب‌زمینی مصرف می‌شود.

سبزدیسه‌ها، **کاروتنوئید** هم دارند که با رنگ **سبزینه** پوشیده می‌شوند ← در پاییز با کاهش طول روز و کم‌شدن نور، ساختار **سبزدیسه‌ها** در بعضی گیاهان تغییر کرده و به **رنگ‌دیسه** تبدیل می‌شوند ← **در پاییز**، سبزینه‌های برگ **تجزیه شده** و مقدار کاروتنوئیدهای آن **افزایش می‌یابد**.

فعالیت (صفحهٔ ۸۴ کتاب درسی)

پاسخ: الف) از آن‌جایی که سبزدیسه‌های گوجه‌فرنگی می‌توانند به رنگ‌دیسه تبدیل شوند، بنابراین گوجه‌فرنگی‌ها در ابتدا سبزرنگ‌اند و با گذشت زمان، رنگ آن‌ها تغییر می‌کند و قرمزرنگ می‌شوند.

ب) می‌توان با تهیهٔ نمونه‌های میکروسکوپی از گوجه‌فرنگی‌های کال و نرسیده (سبزرنگ) و رسیده (قرمزرنگ) در زمان‌های مختلف سال و بررسی آن‌ها، این تغییر را به وضوح مشاهده کرد.

ترکیبات دیگر در گیاهان

رنگ‌های گیاهی

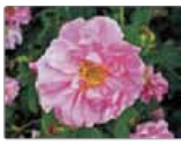

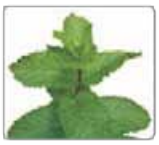

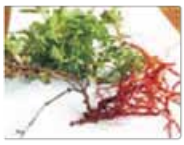

قبل از تولید رنگ‌های شیمیایی، گیاهان از منابع اصلی تولید رنگ برای رنگ‌آمیزی الیاف بودند؛ مثل استفاده از ریشهٔ گیاه روتاس برای رنگ‌آمیزی الیاف فرش.

گل محمدی نعنا روناس

ترکیبات معطر

استفاده از گیاهان گل محمدی و نعنا برای استخراج ترکیبات معطر آن‌ها.

شیرابه

تعریف: به شیرهٔ سفیدرنگی می‌گویند که از محل برش بخشی از گیاه خارج می‌شود و ترکیب آن در گیاهان مختلف، متفاوت است.

کاربرد: برای اولین بار، لاستیک از شیرابهٔ نوعی درخت ساخته شد!

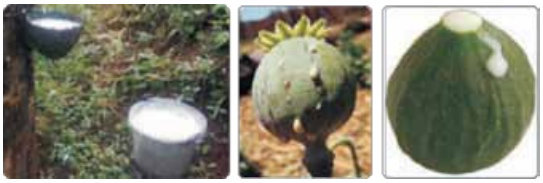

مثال: ۱ **در انجیر** ← در برش دمبرگ یا میوهٔ تازهٔ آن، شیرابه‌ای وجود دارد.

۲ **در خشخاش** ← دارای **ترکیبات آلکالوئیدی** بوده که از ترکیبات گیاهی است و در **شیرابهٔ بعضی گیاهان** به مقدار فراوان وجود دارد. آلکالوئیدها را در ساختن داروهایی مانند **مسکّن‌ها**، **آرام‌بخش‌ها** و داروهای **ضدسرطان** به کار می‌برند.

یادمون باشه: ترکیباتی در گیاهان ساخته می‌شود که در مقادیر متفاوت، ممکن است **سرطان‌زا**، **مسموم‌کننده** و یا حتی **کشنده** باشند!

فعالیت (صفحهٔ ۸۵ کتاب درسی)

برگ بعضی گیاهان بخش‌های غیرسبز مثلاً سفید، زرد، قرمز یا بنفش دارد ← کاهش نور در چنین گیاهانی موجب افزایش بخش‌های سبز می‌شود. چه توضیحی برای این مشاهده دارید؟ این تغییر رنگ در برگ چه اهمیتی در ماندگاری گیاه دارد؟

پاسخ: چون در این گیاهان علاوه بر سبزینه، رنگدانه‌های دیگری نیز وجود دارد که تعدادشان از سبزینه‌ها بیشتر است، بنابراین در شرایط طبیعی محیط، اثر رنگ سبزینه‌ها را می‌پوشانند، اما در مواقعی که نور محیط کم می‌شود، تعداد سبزینه‌های برگ افزایش می‌یابد تا گیاه بیشتر بتواند فتوسنتز و غذاسازی کند. در واقع، این تغییر رنگ به ماندگاری بیشتر این گیاهان کمک می‌کند.

سؤال‌های امتحانی

پرسش‌های جای خالی

۴۸- ذخیرهٔ نشاسته، هنگام رویش ..... سیب‌زمینی، برای رشد ..... و تشکیل ..... جدید از گیاه سیب‌زمینی مصرف می‌شود.

۴۹- اگر ..... انجیر را ببرید، از محل برش، ..... سفیدرنگی خارج می‌شود که به آن ..... می‌گویند.

۵۰- بعضی دیسه‌ها رنگیزه ندارند، مثلاً در دیسه‌های یاخته‌های بخش ..... سیب‌زمینی، به مقدار فراوانی ..... ذخیره شده است.

۵۱- رنگ‌دیسه‌ها در یاخته‌های ..... گیاه هویج، مقدار فراوانی ..... دارند که نارنجی است.

عبارت‌های مرتبط

۵۲- در جدول زیر، هر یک از گزاره‌ها با یکی از واژه‌ها ارتباط منطقی دارد. شمارهٔ واژهٔ مرتبط را داخل ☐ بنویسید. *(توجه: یک واژه اضافی است.)*

واژه	گزاره
۱) کاروتنوئیدها	☐ الف) ساختن داروهایی مانند مسکّن‌ها
۲) آلکالوئیدها	☐ ب) به دیسه‌های حاوی این‌ها، رنگ‌دیسه می‌گویند.
۳) پاداُکسنده	☐ پ) با کاهش طول روز به رنگ‌دیسه تبدیل می‌شود.
۴) سبزدیسه	☐ ت) از منابع اصلی تولید رنگ برای رنگ‌آمیزی الیاف
۵) گیاهان	☐ ث) ترکیبات رنگی در واکوئول و رنگ‌دیسه
۶) نشادیسه	

پرسش‌های درست-نادرست

درستی یا نادرستی جملات زیر را مشخص کنید. (در جملات نادرست، زیر عبارت‌های غلط خط کشیده و درست آن‌ها را بنویسید.)

۵۳- لاستیک نوعی آلکالوئید است. ☐ (.....)

۵۴- در برگ بعضی گیاهان کاهش نور سبب افزایش مساحت بخش‌های سبز می‌شود. ☐ (.....)

۵۵- نشادیسه در تأمین انرژی برای تشکیل اندام‌های جدید گیاه مؤثر است. ☐ (.....)

۵۶- با استفاده از محلول لوگول می‌توان وجود نشادیسه در بخش خوراکی سیب‌زمینی را تشخیص داد. ☐ (.....)

۵۷- کاروتنوئید در کلروپلاست و کروموپلاست وجود دارد. ☐ (.....)

پرسش‌های تصویری

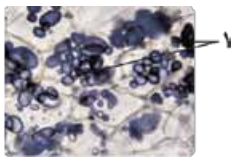

۵۸- با توجه به تصویر روبه‌رو، الف) این شکل چه ساختاری را نشان می‌دهد؟
ب) شمارهٔ (۱) چه ماده‌ای را در خود ذخیره می‌کند؟

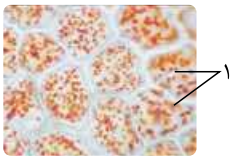

۵۹- با توجه به تصویر روبه‌رو، الف) این شکل چه ساختاری را نشان می‌دهد؟
ب) شمارهٔ (۱) چه ماده‌ای را در خود ذخیره می‌کند؟

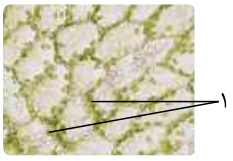

۶۰- با توجه به تصویر روبه‌رو، الف) این شکل چه ساختاری را نشان می‌دهد؟
ب) شمارهٔ (۱) چه ماده‌ای را در خود ذخیره می‌کند؟

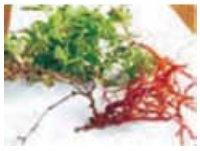

۶۱- با توجه به تصویر روبه‌رو، الف) این شکل چه گیاهی را نشان می‌دهد؟
ب) یک کاربرد برای این گیاه بنویسید.

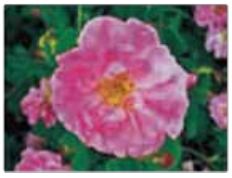
(۱)

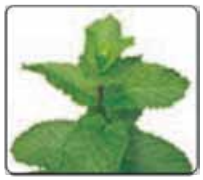
(۲)

۶۲- با توجه به شکل روبه‌رو، الف) دو گیاه (۱) و (۲) را نام‌گذاری کنید.
۱- ..... ۲- .....
ب) چه ترکیباتی در این دو گیاه ذخیره می‌شود؟

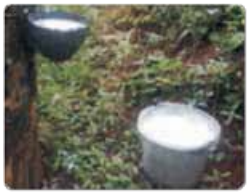
(پ)

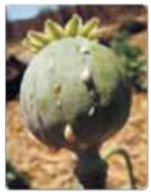
(ب)

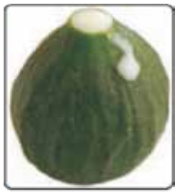
(الف)

۶۳- با توجه به تصویر روبه‌رو، برای هر کدام از شکل‌های (الف)، (ب) و (پ) نام یا یک توضیح مختصر بنویسید.
الف) ..... پ) .....
ب) .....

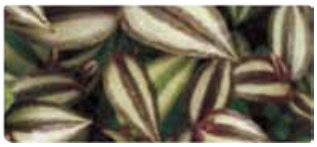

۶۴- با توجه به شکل روبه‌رو، در صورت کاهش نور در گیاهی که در این شکل نشان داده شده است، کدام دو اندامک به یکدیگر تبدیل می‌شوند؟

پرسش‌های تشریحی

به پرسش‌های زیر پاسخ کوتاه دهید.

۶۵- کدام دیسه فاقد رنگیزه است؟

۶۶- دو ماده‌ای که در سبزدیسه‌ها وجود دارند را نام ببرید.

۶۷- «گیاهان استفاده‌هایی به غیر از غذا دارند.» برای این جمله مثالی بزنید.

به پرسش‌های زیر پاسخ کامل دهید.

۶۸- به پرسش‌های زیر پاسخ دهید.
الف) رنگ قرمز میوهٔ گوجه‌فرنگی مربوط به ترکیبات رنگی در کدام اندامک است؟
ب) سه نوع دیسه در گیاهان را نام ببرید.

۶۹- در هر کدام از پلاست‌ها چه ماده‌ای ذخیره می‌شود، نام ببرید.

۷۰- در رابطه با آنتی‌اکسیدان‌ها به سؤالات زیر پاسخ دهید.
الف) دو اندامک را نام ببرید که حاوی آنتی‌اکسیدان باشند. ب) نقش مثبت این ترکیبات چیست؟

۷۱- در مورد سبزدیسه به سؤالات زیر پاسخ دهید.

الف) چه زمانی ساختار آن‌ها تغییر می‌کند؟ **ب) در زمان تغییر، به چه اندامکی تبدیل می‌شود؟**

پ) در زمانی که این اندامک تغییر می‌کند، مقدار رنگیزه‌های آن چه تغییری می‌کند؟

۷۲- شیرابه را تعریف کنید و یک کاربرد برای آن بنویسید.

۷۳- در مورد آلکالوئیدها به سؤالات زیر پاسخ دهید.

الف) آلکالوئیدها را تعریف کنید. **ب) یک نقش برای آن‌ها بنویسید.**

پ) یک کاربرد برای آن‌ها بنویسید. **ت) آیا این مواد اعتیادآورند؟ توضیح دهید.**

پرسش‌های چندگزینه‌ای

۷۴- نوع دیگری دیسه وجود دارد که در آن، رنگیزه‌هایی با نام ..... ذخیره می‌شوند. به این دیسه‌ها، ..... می‌گویند.

۱) آلکالوئید / سبزدیسه ۲) کاروتنوئید / رنگ‌دیسه

۷۵- ..... از دیسه‌ها در گیاهان وجود دارد. سبزدیسه (کلروپلاست) به مقدار ..... سبزینه دارد.

۱) چند نوع / فراوانی ۲) یک نوع / کمی

۷۶- رنگ‌دیسه‌ها در یاخته‌های ..... گیاه هویج، مقدار ..... کاروتن دارند که نارنجی است.

۱) برگ / کمی ۲) ریشهٔ / فراوانی

۷۷- ..... موجود در ..... و ..... موجود در ..... از ترکیبات رنگی است.

۱) کاروتنوئید ـ واکوئول ـ کاروتن ـ پلاست ۲) آنتوسیانین ـ واکوئول ـ کاروتن ـ آمیلوپلاست

۳) کاروتن ـ واکوئول ـ آنتوسیانین ـ پلاست ۴) آنتوسیانین ـ واکوئول ـ کاروتن ـ کروموپلاست

۷۸- می‌توان گفت اگر محلول حاوی ..... را روی ..... بریزیم، رنگ آن ..... می‌شود.

۱) ید ـ نشاسته ـ قرمز ۲) نشاسته ـ لوگول ـ قرمز ۳) ید ـ نشاسته ـ آبی ۴) نشاسته ـ سیب‌زمینی ـ آبی

۷۹- کدام عبارت درست است؟

۱) ترکیبات رنگی موجود در آمیلوپلاست خاصیت آنتی‌اکسیدانی دارند.

۲) رنگ‌دیسه‌ها می‌توانند در قسمت‌های هوایی و زیرزمینی گیاه وجود داشته باشند.

۳) لوگول معرف ید است.

۴) ترکیبات پاداکسنده در درمان سرطان نقش دارند.

۸۰- چند مورد از موارد زیر در مورد گیاهان نادرست است؟

الف) همهٔ رنگیزه‌های قرمز در واکوئول ذخیره می‌شوند. **ب) رنگ همهٔ گلبرگ‌ها به دلیل وجود کلروپلاست است.**

پ) همهٔ یاخته‌های گیاهی دیسه دارند. **ت) هر یاخته‌ای که دیوارهٔ نخستین دارد، قطعاً دیسه دارد.**

۱) یک ۲) دو ۳) سه ۴) چهار

۸۱-

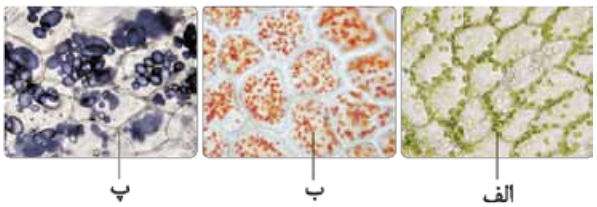

عبارت درست را انتخاب کنید.

۱) یاخته‌های شکل (پ) دارای دیوارهٔ پسین هستند.

۲) یاخته‌های شکل (ب) دارای تیغهٔ میانی و شبکهٔ آندوپلاسمی و پلاست هستند.

۳) یاخته‌های شکل (الف) دارای کلروفیل و دیوارهٔ پسین هستند.

۴) یاخته‌های شکل (پ) دارای آنتوسیانین و کلروفیل هستند.

۸۲- می‌توان گفت آلکالوئیدها ..... .

۱) در شیرابهٔ همهٔ گیاهان وجود دارند ۲) برای اولین بار در تهیهٔ لاستیک به کار رفتند

۳) همگی اعتیادآورند ۴) نقش دفاع از گیاهان را در برابر گیاه‌خواران دارند

۸۳- ترکیبات رنگی در واکوئول ..... ترکیبات رنگی در کروموپلاست ..... .

۱) همانند ـ حاوی یک نوع آنتوسیانین هستند ۲) برخلاف ـ در زمان کاهش نور کاهش می‌یابند

۳) همانند ـ نقش اکسیدانی دارند ۴) برخلاف ـ در pHهای مختلف تغییر رنگ می‌دهند

بازهٔ آموزشی ۳

۲ سامانهٔ بافتی

تعریف سامانهٔ بافتی: به هر یک از سه بخش تشکیل‌دهندهٔ ریشه، ساقه و برگِ نهان‌دانگان، **سامانهٔ بافتی** می‌گویند و هر سامانه، شامل بافت‌ها و یاخته‌های گوناگونی است.

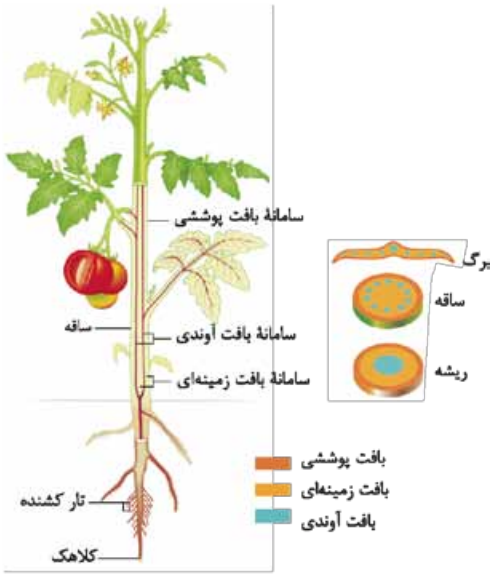

پیکر گیاهان نهان‌دانه (گلدار) از ۳ سامانهٔ بافتی به نام‌های **پوششی**، **زمینه‌ای** و **آوندی** تشکیل می‌شود که هر کدام ویژگی و عملکرد خاصی دارند و در ادامه به بررسی آن‌ها می‌پردازیم.

سه سامانهٔ بافتی در گیاه

سامانهٔ بافت پوششی

تعریف: به سامانه‌ای می‌گویند که سراسر اندام گیاه را می‌پوشاند و عملکردی شبیه پوست در جانوران دارد.

نقش: گیاه را در برابر عوامل بیماری‌زا و تخریبگر حفظ می‌کند.

انواع بافت پوششی

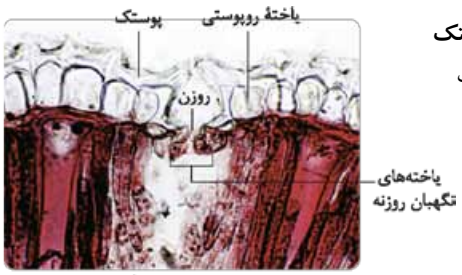

۱ **روپوست**
- **جایگاه**: در برگ‌ها، ساقه‌ها و ریشه‌های جوان
- **ساختار**: معمولاً از **یک لایه یاخته** تشکیل می‌شود.
- **وظیفه**: **کاهش تبخیر آب** از اندام‌های هوایی گیاه با ایجاد لایه‌ای به نام **پوستک**

لایه‌ای به نام **پوستک** روی سطح بیرونی یاخته‌های روپوست قرار می‌گیرد که از ترکیبات لیپیدی مانند کوتین و توسط یاخته‌های روپوستی ساخته می‌شود.

نقش پوستک
- ۱ جلوگیری از ورود نیش حشرات و عوامل بیماری‌زا به گیاه
- ۲ محافظت از گیاه در برابر سرما
- ۳ کمک به کاهش تبخیر آب از سطح برگ‌ها

روپوست در برگ

۲ **پیراپوست (پریدرم):** به سامانهٔ بافت پوششی موجود در اندام‌های مسن گیاه، **پیراپوست** می‌گویند.

انواع یاخته‌های تمایزیافته از روپوست
- ۱ **در اندام‌های هوایی گیاه** تبدیل به
  - یاخته‌های نگهبان روزنه
  - یاخته‌های کرک
  - یاخته‌های ترشحی
- ۲ **در ریشه‌های جوان** تبدیل به یاخته‌های تار کِشنده

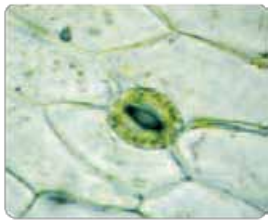

الف) یاخته‌های نگهبان روزنه

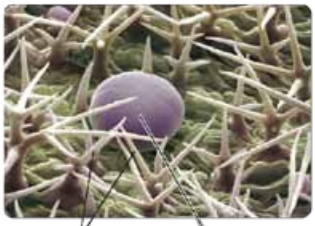

ب) یاختهٔ ترشحی و کرک

یه چیز مهم: ۱ روپوست ریشه **فاقد پوستک** است! ۲ یاخته‌های نگهبان روزنه، **برخلاف** سایر یاخته‌های روپوست، سبزینه دارند.

سامانهٔ بافت زمینه‌ای

تعریف: به نوعی سامانهٔ بافتی که فضای بین **روپوست** و **بافت آوندی** را پُر می‌کند، سامانهٔ بافت زمینه‌ای می‌گویند.

انواع بافت زمینه‌ای

۱ **بافت پارانشیمی (نرم‌آکنه)**
- **ویژگی**: رایج‌ترین بافت در سامانهٔ بافت زمینه‌ای
- **ساختار**: یاخته‌های آن دیوارهٔ نخستین نازک و چوبی‌نشده دارند ⟸ پس نسبت به آب نفوذپذیرند.
- **نقش**: ۱ هنگام زخمی‌شدن گیاه، یاخته‌های آن تقسیم می‌شوند و زخم را ترمیم می‌کنند. ۲ کارهای متفاوتی مانند ذخیرهٔ مواد و عمل فتوسنتز انجام می‌دهد.
- **جایگاه**: بافت پارانشیمی سبزینه‌دار به فراوانی در اندام‌های سبز گیاه مانند برگ وجود دارد.

از شکل چی می‌فهمیم؟!

1. دیوارهٔ یاخته‌های پارانشیمی فقط دارای تیغهٔ میانی به همراه **دیوارهٔ نخستین نازک** هستند.
2. چون دیوارهٔ نخستین یاخته‌های نرم‌آکنه‌ای، چوبی و ضخیم نمی‌شود! ⟸ نسبت به مولکول‌های آب نفوذپذیر است.
3. در یاخته‌های نرم‌آکنه‌ای، تعداد نسبتاً زیادی لان و در نتیجه، پلاسمودسم و نیز اندامک سبزدیسه یافت می‌شود.

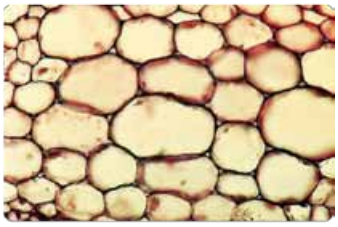

الف) یاخته‌های پارانشیمی با دیوارهٔ نازک

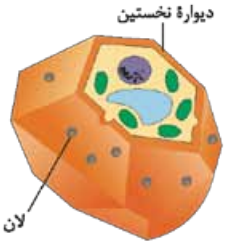

ب) ترسیمی از یاخته‌های پارانشیمی

یادمون باشه: سامانهٔ بافت زمینه‌ای در **گیاهان آبزی** از یاخته‌های **پارانشیمی** ساخته می‌شود که **فاصلهٔ فراوانی** بین یاخته‌های آن وجود دارد و این فاصله‌ها با هوا پُر شده‌اند.

فعالیت (صفحهٔ ۸۷ کتاب درسی)

پاسخ: هوایی که در فاصلهٔ بین یاخته‌های پارانشیمی گیاهان آبزی وجود دارد، باعث سبک‌ترشدن اندام گیاهی، کاهش مقاومت در برابر جریان‌های آبی و نیز تأمین اکسیژن این گیاهان می‌شود.

۲ بافت کُلانشیمی (چسب‌آکنه)

- **ویژگی:** این بافت مانع رشد اندام گیاهی نمی‌شود.
- **ساختار:** یاخته‌های این بافت **دیوارهٔ پسین ندارند**، ولی دیوارهٔ نخستین آن‌ها **ضخیم** است.
- **نقش:** ضمن ایجاد **استحکام** موجب **انعطاف‌پذیری** اندام می‌شوند.
- **جایگاه:** معمولاً در **زیر روپوست** قرار می‌گیرند.

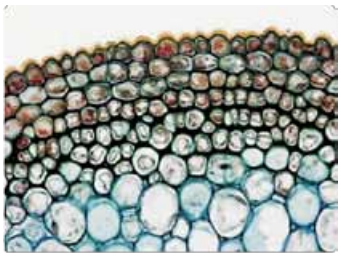

دیوارهٔ ضخیم یاخته‌های کلانشیمی به علت رنگ‌آمیزی تیره دیده می‌شود.

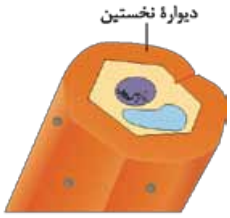

ترسیمی از یاختهٔ کلانشیمی

۳ بافت اسکلرانشیمی (سخت‌آکنه)

- **ویژگی:** چوبی‌شدن دیوارهٔ یاخته، باعث مرگ **پروتوپلاست** آن می‌شود!
- **ساختار:** یاخته‌های آن **دیوارهٔ پسین** دارند که به علت تشکیل ماده‌ای به نام **لیگنین** (چوب)، **چوبی** شده است.
- **نقش:** یاخته‌های این بافت، نقش **استحکامی** دارند.
- **مثال:** ذره‌های سختی که هنگام خوردن گلابی زیر دندان حس می‌کنیم، مجموعه‌ای از یاخته‌های این بافت است.
- **انواع:** ۱ **اسکلرئیدها** ⟵ یاخته‌های کوتاه این بافت‌اند. ۲ **فیبرها** ⟵ یاخته‌های دراز بافت اسکلرانشیمی‌اند که در تولید طناب و پارچه نیز از آن‌ها استفاده می‌کنند.

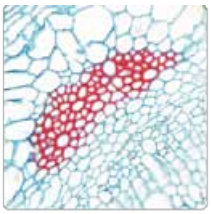

(الف) فیبر در برش عرضی و ترسیمی از آن

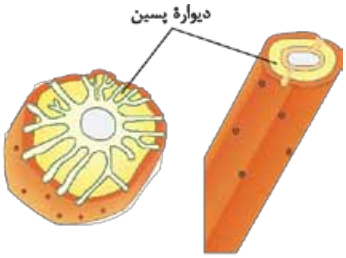

(ب)

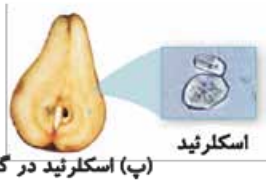

اسکلرئید و ترسیمی از آن

(پ) اسکلرئید در گلابی

از شکل چی می‌فهمیم؟!

1. اگرچه هم فیبر و هم اسکلرئید، دیوارهٔ پسین ضخیم و چوبی‌شده دارند ولی در دیوارهٔ هر دوی آن‌ها به مقدار زیاد لان یافت می‌شود.
2. در دیوارهٔ اسکلرئیدها با وجود ضخامت زیاد دیوارهٔ پسین، تعداد لان‌های فراوانی نسبت به فیبرها وجود دارد.

سامانهٔ بافت آوندی

تعریف: **اصلی‌ترین** یاخته‌های این سامانهٔ بافتی، یاخته‌هایی‌اند که **آوندهای چوبی** و **آبکشی** را می‌سازند.

نقش: بافت‌های آوندی، باعث ترابری مواد در کل گیاه می‌شوند؛ یعنی شیرهٔ خام و پرورده را در سراسر گیاه جابه‌جا می‌کنند.

ساختار: در این سامانه، **علاوه بر آوندهای چوبی و آبکشی**، یاخته‌های دیگری مانند **نرم‌آکنه‌ای** و **فیبر** نیز وجود دارد.

انواع: این سامانه، شامل دو نوع بافت آوند چوبی و آوند آبکشی است.

۱ بافت آوند چوبی

- **تعریف:** یاخته‌های مُرده‌ای هستند که فقط دیوارهٔ چوبی (لیگنینی) شدهٔ آن‌ها باقی مانده است. به طوری که لیگنین در دیوارهٔ آن‌ها به شکل‌های متفاوتی قرار می‌گیرد.
- **انواع:**
  - ۱ **تراکئیدها:** یاخته‌های **دوکی‌شکل درازی‌اند** که بعضی از آوندهای چوبی را شامل می‌شوند.
  - ۲ **عناصر آوندی: یاخته‌های کوتاهی‌اند** که از به دنبال هم قرارگرفتن آن‌ها، بعضی دیگر از آوندهای چوبی ساخته می‌شوند ⟸ در عناصر آوندی، **دیوارهٔ عرضی** از بین رفته و **لولهٔ پیوسته‌ای** تشکیل می‌شود.

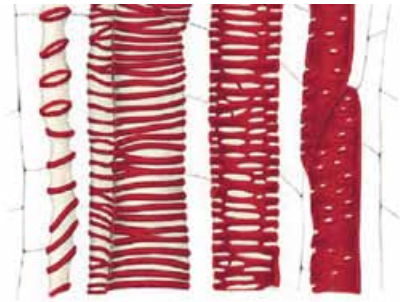

آوندهای چوبی به شکل‌های متفاوتی دیده می‌شوند.

۲ بافت آوند آبکشی

- **تعریف:** شامل یاخته‌هایی هستند که **دیوارهٔ نخستین سلولزی** دارند و دیوارهٔ عرضی یاخته‌ها، دارای **صفحهٔ آبکشی** است.
- **ویژگی:** یاخته‌های آبکشی، هسته ندارند! ولی زنده‌اند؛ چون سیتوپلاسم آن‌ها از بین نرفته است.
- **ساختار:** ۱ در کنار آوندهای آبکش نهان‌دانگان، **یاخته‌های همراه** وجود دارند که به آوندهای آبکش در ترابری شیرهٔ پرورده کمک می‌کنند. ۲ دسته‌های فیبر، دورتادور آوندهای چوبی و آبکشی را احاطه می‌کنند.

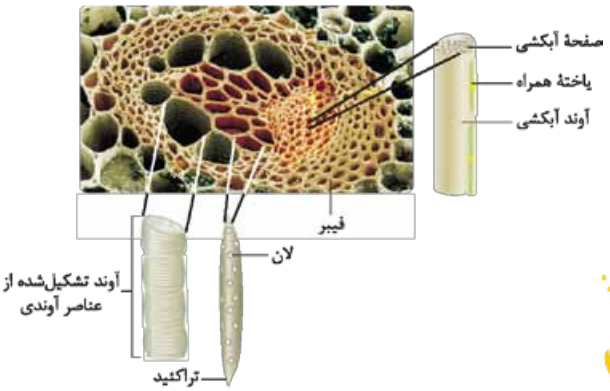

از شکل چی می‌فهمیم؟!

۱ قطر عناصر آوندی از تراکئیدها بیشتر است، در حالی که قطر هر دوی عناصر آوندی و تراکئیدها نسبت به قطر آوندهای آبکشی بیشتر است. ۲ مطابق این شکل، به علت وجود یاختهٔ همراه در کنار آوند آبکشی، می‌توان گفت این گیاه نوعی گیاه نهان‌دانه است.

آوندهای چوبی و آبکشی در یک دستهٔ آوندی

یه چیز مهم: مقدار بافت آوند چوبی در ساقهٔ چوبی‌شده، به مراتب بیشتر از بافت آوند آبکشی است.

فعالیت (صفحهٔ ۸۹ کتاب درسی)

پاسخ:

سامانهٔ بافتی	ویژگی	ساختار
پوششی	سراسر اندام‌های گیاه را می‌پوشاند و آن را در برابر عوامل بیماری‌زا و تخریبگر حفظ می‌کند.	در بخش‌های جوان، روپوست و در بخش‌های مسن گیاه، پیراپوست نام دارد.
زمینه‌ای	فضای بین روپوست و بافت آوندی را پُر می‌کند.	از سه نوع بافت نرم‌آکنه‌ای، چسب‌آکنه‌ای و سخت‌آکنه‌ای تشکیل می‌شود.
آوندی	ترابری مواد را در گیاه بر عهده دارد.	دارای بافت آوند چوبی و آبکشی است.

انواع بافت‌های زمینه‌ای		ساختار و ویژگی‌ها
پارانشیم		دارای دیوارهٔ نخستین نازک و فضای بین یاخته‌ای زیاد / یاخته‌ای بزرگ، زنده و فعال / توانایی تقسیم‌شدن و رشد / انجام عمل فتوسنتز
کلانشیم		دارای دیوارهٔ نخستین ضخیم / زیر روپوست ساقه‌های جوان / موجب استحکام و برافراشته‌ماندن گیاه / دارای توانایی رشد
اسکلرانشیم	فیبر	دارای دیوارهٔ پسین چوبی‌شده / یاخته‌ای مُرده / یاخته‌هایی دراز و کشیده / بافت استحکامی گیاه / فاقد توانایی رشد و تقسیم
	اسکلرئید	دارای دیوارهٔ پسین چوبی‌شده / یاخته‌ای مُرده / یاخته‌هایی کوتاه / بافت استحکامی گیاه / فاقد توانایی رشد و تقسیم

برای انجام عمل فتوسنتز و ساخت مواد قندی پرانرژی (مانند گلوکز) در گیاه، وجود آب نقشی بسیار مهم و اساسی دارد، هم‌چنین برای به گردش درآمدن آب در سرتاسر گیاه، مقدار زیادی آب استفاده می‌شود و از آن‌جایی که برای رساندن آب به محل اصلی انجام فتوسنتز (برگ‌ها)، حجم عظیمی از آب تبخیر می‌شود، بنابراین گیاه به آوندهای چوبی (برای انتقال آب در گیاه) بیشتر از آوندهای آبکشی (برای جابه‌جایی شیرهٔ پرورده) نیاز دارد.

سؤال‌های امتحانی

پرسش‌های جای خالی

۸۴- سامانهٔ بافت پوششی در برگ‌ها، ..... و ..... جوان ..... نامیده می‌شود.

۸۵- پوستک از ترکیبات ..... مانند ..... ساخته شده است.

۸۶- یاخته‌های نگهبان روزنه ..... یاخته‌های دیگر روپوست، ..... دارند.

۸۷- بافت ..... کارهای متفاوتی، مانند ذخیرهٔ مواد و ..... انجام می‌دهد.

۸۸- یاخته‌های بافت ..... دیوارهٔ پسین ندارند؛ اما دیوارهٔ نخستین آن‌ها ..... است.

۸۹- یاخته‌های اسکلرانشیمی دیوارهٔ ..... دارند که به علت تشکیل ماده‌ای به نام ..... چوبی شده است.

۹۰- آوند آبکش از یاخته‌هایی ساخته می‌شود که دیوارهٔ ..... سلولزی دارند. دیوارهٔ ..... در این یاخته‌ها صفحهٔ آبکشی دارد.

۹۱- تار کشنده در ریشه‌های ..... از تمایز یاخته‌های ..... ایجاد می‌شود.

عبارت‌های مرتبط

۹۲- در جدول زیر، هر یک از گزاره‌ها با یکی از واژه‌ها ارتباط منطقی دارد. شمارهٔ واژهٔ مرتبط را داخل ☐ بنویسید. *(توجه: یک واژه اضافی است.)*

واژه	گزاره
۱) روپوست	الف) فضای بین روپوست و بافت آوندی را پر می‌کند.
۲) فیبر	ب) بافت اسکلرانشیم
۳) سامانهٔ بافت زمینه‌ای	پ) معمولاً از یک لایه یاخته تشکیل شده است.
۴) سامانهٔ بافت پوششی	ت) یاخته‌های روپوستی آن را می‌سازند.
۵) پوستک	ث) سراسر اندام گیاه را می‌پوشاند.
۶) پوست	

۹۳- در جدول زیر، هر یک از گزاره‌ها با یکی از واژه‌ها ارتباط منطقی دارد. شمارهٔ واژهٔ مرتبط را داخل ☐ بنویسید. *(توجه: یک واژه اضافی است.)*

واژه	گزاره
۱) بافت پارانشیمی	الف) معمولاً زیرِ روپوست قرار می‌گیرند.
۲) یاخته‌های کلانشیمی	ب) رایج‌ترین بافت در سامانهٔ بافت زمینه‌ای
۳) آوند آبکش	پ) سبب استحکام اندام می‌شوند.
۴) اسکلرانشیم	

پرسش‌های درست-نادرست

درستی یا نادرستی جملات زیر را مشخص کنید. (در جملات نادرست، زیر عبارت‌های غلط خط کشیده و درست آن‌ها را بنویسید.)

۹۴- در سامانهٔ بافت آوندی فقط یاخته‌های سازندهٔ آوند وجود دارند. ☐ (.....)

۹۵- بعضی آوندهای چوبی از یاخته‌های دوکی‌شکل کوتاه به نام تراکئید ساخته شده‌اند. ☐ (.....)

۹۶- در کنار آوندهای آبکش بازدانگان، یاخته‌های همراه قرار دارند. ☐ (.....)

۹۷- از فیبرها در تولید طناب و پارچه نیز استفاده می‌کنند. ☐ (.....)

۹۸- بافت پارانشیم از چند نوع یاخته تشکیل شده است. ☐ (.....)

۹۹- همهٔ یاخته‌های روپوست دارای کلروفیل هستند. (.....)

۱۰۰- سامانهٔ بافت پوششی در گیاهان چوبی شامل دو بافت روپوست و پریدرم است. (.....)

۱۰۱- پوستک در سطح همهٔ اندام‌های گیاه وجود دارد. (.....)

۱۰۲- فیبرها در کنار آوندهای آبکش وجود دارند. (.....)

پرسش‌های تصویری

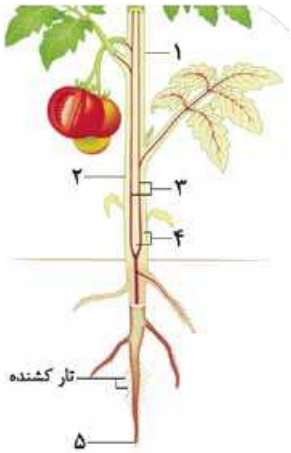

۱۰۳- با توجه به شکل روبه‌رو، الف) اجزای شماره‌گذاری‌شده را نام‌گذاری کنید.

۱- .....

۲- .....

۳- .....

۴- .....

۵- .....

ب) کدام شماره نقش حفاظت دارد؟

پ) کدام شماره در انتقال مواد نقش دارد؟

ت) کدام شماره دارای انواع بیشتری از یاخته‌ها است؟

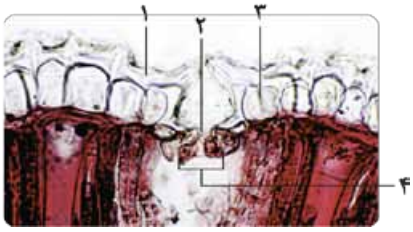

۱۰۴- با توجه به شکل روبه‌رو، الف) اجزای شماره‌گذاری‌شده را نام‌گذاری کنید.

۱- ..... ۲- .....

۳- ..... ۴- .....

ب) کدام شماره یا شماره‌ها ساختار یاخته‌ای ندارند؟

پ) این شکل کدام اندام گیاه را نشان می‌دهد؟

ت) شمارهٔ (۴) از تمایز چه یاخته‌هایی ایجاد شده است؟

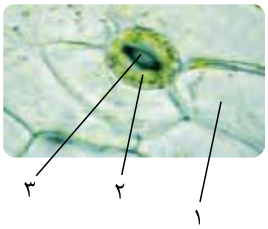

۱۰۵- با توجه به شکل روبه‌رو، الف) اجزای شماره‌گذاری‌شده را نام‌گذاری کنید.

۱- ..... ۲- .....

۳- .....

ب) کدام شماره دارای سبزینه است؟

پ) شمارهٔ یک جزء کدام سامانهٔ بافتی در گیاه است؟

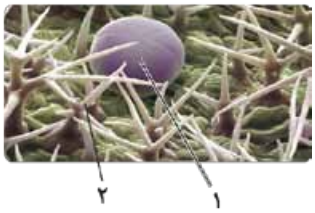

۱۰۶- با توجه به تصویر روبه‌رو، الف) اجزای شماره‌گذاری‌شده را نام‌گذاری کنید.

۱- ..... ۲- .....

ب) شمارهٔ یک از تمایز چه یاخته‌هایی ایجاد می‌شود؟

پ) شمارهٔ دو در چه اندام‌هایی از گیاه وجود دارد؟

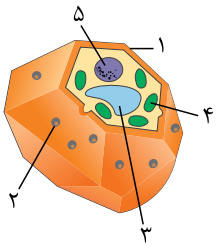

۱۰۷- با توجه به شکل روبه‌رو، الف) این شکل چه ساختاری را نشان می‌دهد؟

ب) اجزای شماره‌گذاری‌شده را نام‌گذاری کنید.

۱- ..... ۲- .....

۳- ..... ۴- .....

۵- .....

پ) این ساختار در چه اندام‌هایی از گیاه به فراوانی دیده می‌شود؟

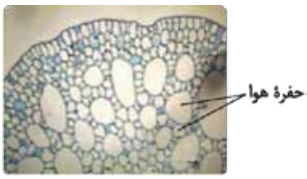

۱۰۸- با توجه به تصویر روبه‌رو، الف) این شکل چه نوع سامانهٔ بافتی را نشان می‌دهد؟

ب) ویژگی یاخته‌های موجود در این نوع سامانهٔ بافتی چیست؟

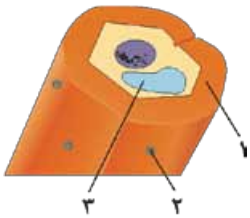

۱۰۹- با توجه به شکل روبه‌رو، الف) این شکل چه ساختاری را نشان می‌دهد؟

ب) اجزای شماره‌گذاری‌شده را نام‌گذاری کنید.

۱- ..... ۲- .....

۳- .....

پ) وظیفهٔ این بافت چیست؟

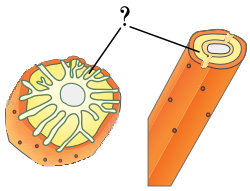

۱۱۰- با توجه به شکل روبه‌رو، الف) این شکل چه نوع یاخته‌ای را نشان می‌دهد؟

ب) قسمتی که با علامت سؤال «؟» مشخص شده است را نام‌گذاری کنید.

پ) این شکل متعلق به کدام بافت است؟

ت) یک کاربرد برای این یاخته بنویسید.

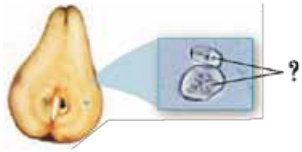

۱۱۱- با توجه به تصویر روبه‌رو، الف) یاخته‌ای که با علامت سؤال «؟» نشان داده شده است، چه نام دارد؟

ب) به چه علت این یاخته باعث استحکام اندام می‌شود؟

پ) این شکل متعلق به کدام بافت است؟

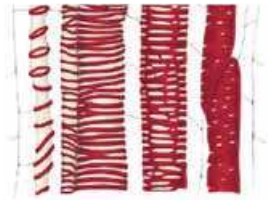

۱۱۲- با توجه به شکل روبه‌رو، الف) این شکل چه ساختاری را نشان می‌دهد؟

ب) این ساختار متعلق به کدام بافت است؟

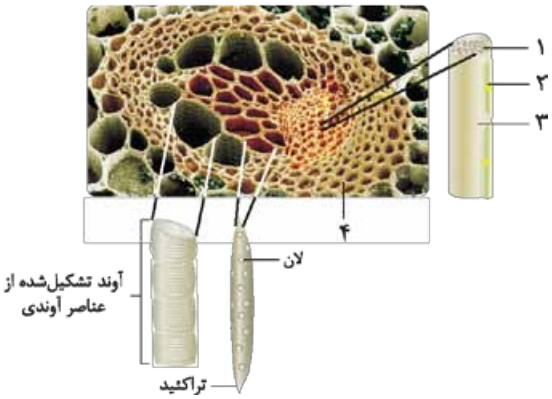

۱۱۳- با توجه به تصویر روبه‌رو،الف) اجزای شماره‌گذاری‌شده را نام‌گذاری کنید.

۱- ..... ۲- .....

۳- ..... ۴- .....

ب) شمارهٔ (۴) متعلق به چه بافتی است؟

پ) نقش شمارهٔ (۲) چیست؟

پرسش‌های تشریحی

به پرسش‌های زیر پاسخ کوتاه دهید.

۱۱۴- یاخته‌های بلند و کوتاه سازندهٔ آوند چوبی به ترتیب چه نام دارند؟

۱۱۵- وظیفهٔ سامانهٔ بافت آوندی چیست؟

۱۱۶- ذره‌های سختی که هنگام خوردن گلابی زیر دندان حس می‌کنیم، مجموعه‌ای از کدام یاخته‌هاست؟

۱۱۷- به چه علت کلانشیم‌ها ضمن ایجاد استحکام، سبب انعطاف‌پذیری اندام می‌شوند؟

۱۱۸- فاصلهٔ بین یاخته‌های سامانهٔ بافت زمینه‌ای در گیاهان آبزی چگونه پر می‌شود؟

۱۱۹- روپوست در کدام اندام گیاه فاقد پوستک است؟

به پرسش‌های زیر پاسخ کامل دهید.

۱۲۰- در مورد سامانهٔ بافتی به سؤالات زیر پاسخ دهید.

الف) اگر ریشه، ساقه و برگ را در نهان‌دانگان برش دهیم، چند بخش در آن‌ها قابل تشخیص است؟ نام ببرید.

ب) به هر کدام از این بخش‌ها چه می‌گویند؟ چرا؟

۱۲۱- پیراپوست را تعریف کنید.

۱۲۲- در مورد سامانهٔ بافت پوششی به سؤالات زیر پاسخ دهید.

الف) یک وظیفه برای آن بنویسید.

ب) این سامانه در برگ‌ها، ساقه‌ها و ریشه‌های جوان چه نام دارد؟

۱۲۳- در مورد پوستک به سؤالات زیر پاسخ دهید.

الف) این لایه در کجا قرار دارد؟

ب) جنس پوستک از چیست؟

پ) توسط چه یاخته‌هایی ساخته می‌شوند و چه وظایفی بر عهده دارد؟

۱۲۴- سامانهٔ بافت زمینه‌ای چه فضایی را پر می‌کند و از چه نوع بافت‌هایی تشکیل می‌شود؟

۱۲۵- در رابطه با بافت پارانشیم به سؤالات زیر پاسخ دهید.

الف) این نوع بافت در کدام سامانهٔ بافتی وجود دارد؟

ب) دیوارهٔ نخستین آن‌ها چگونه است؟

پ) وظایف این بافت را بنویسید.

۱۲۶- نام یاخته‌های بافت کلانشیم چیست؟ این یاخته‌ها معمولاً در کجا قرار دارند؟

۱۲۷- در مورد بافت اسکلرانشیم به سؤالات زیر پاسخ دهید.

الف) دو نوع یاختهٔ این بافت را نام ببرید.

ب) چرا دیوارهٔ پسین آن‌ها چوبی شده است؟

۱۲۸- در مورد سامانهٔ بافت آوندی به سؤالات زیر پاسخ دهید.

الف) دارای چه نوع بافت‌هایی است؟

ب) وظیفهٔ آن چیست؟

پ) چه یاخته‌های دیگری در این سامانهٔ بافتی وجود دارند؟

۱۲۹- چرا آوندهای چوبی به شکل‌های متفاوتی دیده می‌شوند؟

پرسش‌های چندگزینه‌ای

۱۳۰- مقدار بافت آوند چوبی در ساقهٔ چوبی‌شده، به مراتب ..... از بافت آوند آبکشی است.

۱) بیشتر ۲) کم‌تر

۱۳۱- در ..... آوندهای آبکش ....., یاخته‌های همراه قرار دارند.

۱) کنار / نهان‌دانگان ۲) داخل / بازدانگان

۱۳۲- آوندهای چوبی یاخته‌های .....ای هستند که دیوارهٔ چوبی‌شدهٔ آن‌ها، به جا مانده است. ..... در دیوارهٔ یاخته‌های آوند چوبی به شکل‌های متفاوتی قرار می‌گیرد.

۱) مرده / لیگنین ۲) زنده / سوبرین

۱۳۳- یاخته‌های ..... دیوارهٔ پسین دارند که به علت تشکیل ماده‌ای به نام ..... چوبی شده‌اند.

۱) چسب‌آکنه‌ای / کوتین ۲) سخت‌آکنه‌ای / لیگنین

۱۳۴- یاخته‌های نرم‌آکنه‌ای، دیوارهٔ نخستین نازک و چوبی ..... دارند؛ بنابراین نسبت به آب ..... .

۱) نشده / نفوذپذیرند ۲) شده / نفوذناپذیرند

۱۳۵- سامانهٔ بافت پوششی ..... اندام‌های گیاه را می‌پوشاند و آن را در برابر عوامل بیماری‌زا و تخریب‌گر، حفظ می‌کند؛ بنابراین عملکردی شبیه ..... در جانوران دارد.

۱) برخی / بافت پیوندی ۲) سراسر / پوست

۱۳۶- عناصر آوندی ..... تراکئیدها، یاخته‌هایی ..... هستند.

۱) همانند ـ دارای هسته ولی مرده ۲) همانند ـ کوتاه و گشاد

۳) همانند ـ فاقد پروتوپلاست زنده ۴) برخلاف ـ دارای صفحات آبکشی

۱۳۷- چند مورد جملهٔ مقابل را درست تکمیل می‌کند؟ «همهٔ یاخته‌هایی که در سامانهٔ بافت آوندی نقش استحکامی دارند، ..... .»

الف) در بافت زمینه‌ای هم یافت می‌شوند

ب) فاقد دیوارهٔ پسین هستند

پ) توانایی رشد دارند

ت) دارای دیوارهٔ نخستین هستند

ث) در محل لان دارای پلی‌ساکاریدهای غیررشته‌ای هستند.

۱) ۱ ۲) ۲ ۳) ۳ ۴) ۴

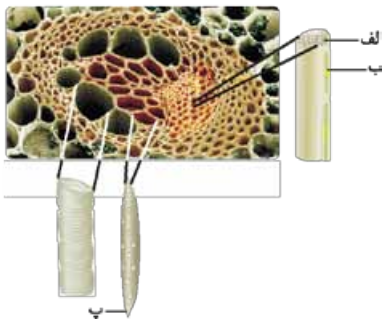

۱۳۸- کدام گزینه در مورد شکل روبه‌رو درست است؟

۱) (الف) و (پ) دارای صفحات آبکشی هستند.

۲) (الف) فاقد سیتوپلاسم ولی زنده است.

۳) (ب) به ترابری شیره‌ها در گیاه کمک می‌کند.

۴) از منافذ (الف) سیتوپلاسم عبور می‌کند.

۱۳۹- می‌توان گفت در اصلی‌ترین یاخته‌های بافت چوبی، ..... .

۱) سوبرین همانند کوتین ساخته می‌شود

۲) لیگنین برخلاف سلولز ساخته می‌شود

۳) لیگنین همانند سلولز ساخته می‌شود

۴) صفحات آبکشی وجود دارد

۱۴۰- کدام عبارت زیر درست است؟

۱) یاخته‌های بافت آوندی در حالت بلوغ دیوارهٔ عرضی خود را از دست می‌دهند.

۲) دیوارهٔ یاخته‌هایی که دارای سبزینه هستند، کوتینی می‌شوند.

۳) در سامانهٔ بافت زمینه‌ای و آوندی یاخته‌های دراز و باریک مشاهده می‌شود.

۴) هر یاخته‌ای که دیوارهٔ ضخیم دارد، قابلیت رشد خود را از دست داده است.

۱۴۱- کدام گزینه نادرست است؟

۱) یاخته‌های پارانشیمی برخلاف اسکلرانشیمی دیوارهٔ پسین تشکیل نمی‌دهند.

۲) در سطوح سازمان‌بندی گیاهان بافت بعد از سامانهٔ بافتی قرار دارد.

۳) تنوع بافت‌ها در گیاهان بیشتر از سامانه‌های بافتی است.

۴) یاخته‌های روپوست معمولی نسبت به کرک دارای تمایز کم‌تری هستند.

۱۴۲- امکان ندارد در بافت آوندی چوبی نهان‌دانگان ..... مشاهده کرد.

۱) یاختهٔ زندهٔ فاقد هسته

۲) یاختهٔ دارای دیوارهٔ پسین

۳) یاخته‌های فاقد دیوارهٔ عرضی

۴) یاخته‌هایی که به ترابری شیرهٔ خام کمک می‌کنند.

۱۴۳- نمی‌توان گفت ..... .

۱) یاخته‌های پارانشیم و کلانشیم در یک سامانهٔ بافتی قرار دارند

۲) بافت چسب‌آکنه برخلاف نرم‌آکنه دارای دیوارهٔ ضخیم است

۳) هر یاخته‌ای که در سامانهٔ بافت زمینه‌ای دیوارهٔ انعطاف‌پذیر دارد، دارای فعالیت نیز هست

۴) یاخته‌های کلانشیم دارای دیوارهٔ چوبی ضخیم هستند

۱۴۴- فیبرها ..... اسکلرئیدها و ..... عناصر آوندی ..... هستند.

۱) همانند ـ برخلاف ـ دارای دیوارهٔ پسین ضخیم

۲) برخلاف ـ همانند ـ بدون پروتوپلاست

۳) همانند ـ برخلاف ـ فاقد غشای یاخته‌ای و هسته

۴) همانند ـ به مانند ـ دارای نقش استحکامی

۱۴۵-

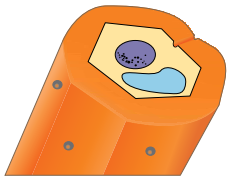

چند جمله در مورد شکل روبه‌رو نادرست نیست؟

الف) این یاخته دارای نقش استحکامی است.

ب) فاقد دیوارهٔ چوبی ضخیم است.

پ) دارای دیوارهٔ پسین ضخیم و نقش استحکامی است.

ت) دارای متابولیسم و فعالیت است.

ث) فاقد پروتوپلاست و مرده است.

۱) ۱ ۲) ۲ ۳) ۳ ۴) ۴

بازهٔ آموزشی ۴

۳ ساختار گیاهان

از دانه تا درخت

- در گفتار پیشین یاد گرفتیم که پیکر گیاهان نهان‌دانه (آوندی)، از ۳ سامانهٔ بافتی **پوششی**، **زمینه‌ای** و **آوندی** ساخته می‌شود. **منشأ** این سامانه‌های بافتی به **یاخته‌های مریستمی** برمی‌گردد که در **نوک ساقه** و **ریشه** قرار دارند.
- یاخته‌های مریستمی **دائماً تقسیم** می‌شوند و یاخته‌های مورد نیاز برای **ساختن سامانه‌های بافتی** را تولید می‌کنند.
- **یاخته‌های مریستمی** به طور **فشرده** قرار می‌گیرند و **هستهٔ درشت** آن‌ها که در مرکز جای می‌گیرد، بیشترِ حجمِ یاخته را اشغال می‌کند. در ادامه، به بررسی **انواع مریستم** می‌پردازیم:

انواع مریستم

۱ مریستم نخستین ریشه

- **جایگاه**: نزدیک به انتهای (نوک) ریشه
- **بخش کلاهک ریشه**
  - **تعریف**: ساختاری **انگشتانه‌مانند** از یاخته‌ها که مریستم نخستین ریشه را **می‌پوشاند**.
  - **نقش**: ۱ ترشح **ترکیبی پلی‌ساکاریدی** که باعث **لزج‌شدن** سطح آن و در نتیجه، **نفوذ آسان** ریشه به خاک می‌شود. ۲ **محافظت** از مریستم نخستین نزدیک به نوک ریشه در برابر **آسیب‌های محیطی**
  - **ویژگی**: **دائماً** یاخته‌های سطح بیرونی کلاهک **می‌ریزند** و با یاخته‌های جدید **جایگزین** می‌شوند.

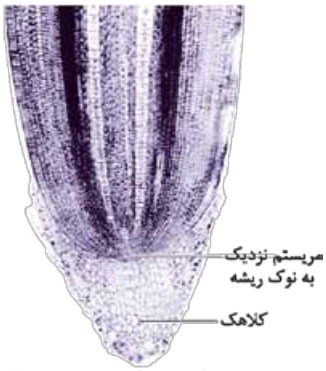

مریستم نزدیک به نوک ریشه در مشاهده با میکروسکوپ نوری

۲ مریستم نخستین ساقه

- ۱ **عمدتاً در جوانه‌ها**
  - **تعریف**: به مجموعه‌ای از یاخته‌های مریستمی و برگ‌های بسیار جوان، **جوانه** می‌گویند.
  - **نقش**: علاوه بر افزایش طول ساقه، باعث ایجاد شاخه‌ها و برگ‌های جدید نیز می‌شود.
  - **انواع**: جوانهٔ انتهایی ـ جوانهٔ جانبی
- ۲ **فاصله بین دو گره در ساقه یا شاخه**: **گره** به محلی می‌گویند که برگ به ساقه یا شاخه متصل است.

نتیجهٔ فعالیت مریستم‌های نخستین

۱ افزایش طول و تا **حدودی عرضِ** ساقه، شاخه و ریشه

۲ تشکیل برگ و نیز انشعاب‌های جدید ساقه و ریشه

یه چیز مهم: از آن‌جایی که فعالیت این مریستم‌ها منجر به تشکیل **ساختارهای نخستین** گیاه می‌شود ⟸ به این مریستم‌ها، **مریستم‌های نخستین** می‌گویند.

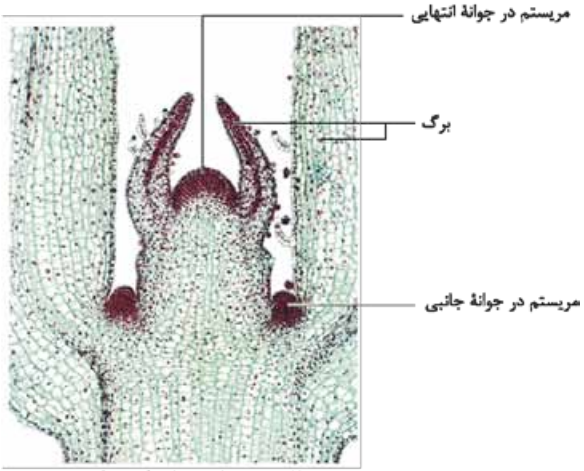

مریستم ساقه در مشاهده با میکروسکوپ نوری

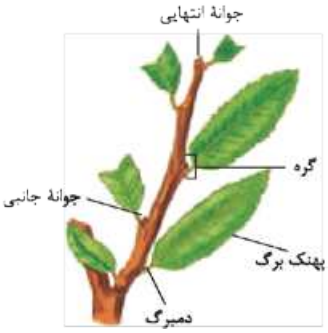

فعالیت (صفحهٔ ۹۱ کتاب درسی)

پاسخ: الف) می‌دانیم که ساختار نخستین گیاهان نهان‌دانه (تک‌لپه‌ای و دولپه‌ای) شامل سامانه‌های بافتی ۳ گانهٔ پوششی (مانند روپوست)، زمینه‌ای (پوست) و آوندی (استوانهٔ آوندی حاوی آوندهای چوب و آبکش) می‌شود.

	شکل برش عرضی	چگونگی آرایش‌یافتن آوندها	روپوست	پوست	استوانهٔ آوندی
ریشهٔ تک‌لپه 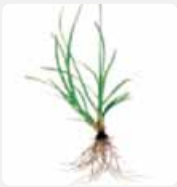	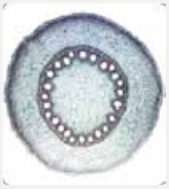	دسته‌های آوندی به صورت منظم در محیط استوانهٔ مرکزی قرار گرفته‌اند، به طوری که آوندهای چوبی به سمت داخل و آوندهای آبکش به سمت خارج‌اند.	روپوست داریم ولی پوستک ندارد! بعضی از یاخته‌ها به تار کشنده تمایز یافته‌اند.	داریم	داریم
ریشهٔ دولپه 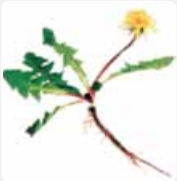	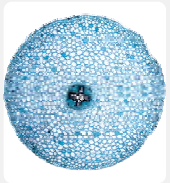	آوندهای چوبی به صورت ستاره‌ای‌شکل قرار گرفته‌اند و آوندهای آبکش در میان پَره‌های این ستاره.	روپوست داریم ولی پوستک ندارد! بعضی از یاخته‌ها به تار کشنده تمایز یافته‌اند.	داریم	داریم
ساقهٔ تک‌لپه 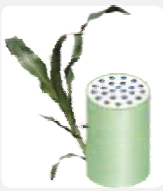	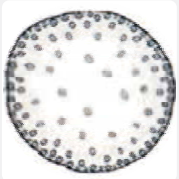	در هر دستهٔ آوندی، آوندهای چوب و آبکش روبه‌روی یکدیگرند و کل دستجات آوندی به صورت پراکنده در همه جای بافت زمینه‌ای وجود دارند.	روپوست دارای پوستک داریم	نداریم! (طبق کتاب درسی)	نداریم!
ساقهٔ دولپه 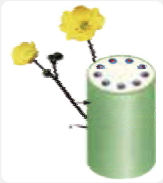	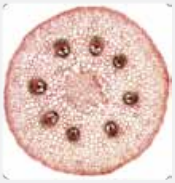	آوندهای چوب و آبکش روبه‌روی یکدیگرند و کل دستجات آوندی به صورت پراکنده در همه جای بافت زمینه‌ای وجود دارند.	روپوست دارای پوستک داریم	داریم	داریم

به استوانه‌ای که بافت‌های آوندی چوب و آبکش درون آن قرار می‌گیرند، **استوانهٔ آوندی** می‌گویند.

با استفاده از روش کار، وسایل و مواد لازم در قسمت (ب) فعالیت، در پایان مشاهده می‌کنیم که: رنگ آبی متیل، دیواره‌های چوبی یاخته‌های آوند چوبی را به رنگ آبی درمی‌آورد ⟸ آوندهای چوبی بافت آوندیِ برش‌های عرضی ریشه و ساقه گیاهان با رنگ آبی مشخص می‌شود، هم‌چنین رنگ کارمن زاجی، دیوارهٔ سلولزی نخستین یاخته‌های آوند آبکش را به رنگ قرمز درمی‌آورد ⟸ آوندهای آبکشِ بافت آوندی را می‌توانیم با رنگ قرمز معین کنیم؛ بنابراین با دو رنگ متفاوت آبی و قرمز **(استقلال و پرسپولیس خودمونی!)** می‌توانیم جایگاه دقیق آوندهای چوبی و آبکش را مشخص کنیم.

سؤال‌های امتحانی

پرسش‌های جای خالی

۱۴۶- در نوک ..... و نزدیک نوک ....., یاخته‌های مریستمی وجود دارند.

۱۴۷- کلاهک ترکیب ..... ترشح می‌کند که سبب ..... سطح آن و در نتیجه نفوذ ..... ریشه به خاک می‌شود.

۱۴۸- جوانه‌ها مجموعه‌ای از یاخته‌های ..... و برگ‌های بسیار .....اند.

۱۴۹- مریستم نخستین علاوه بر ....., در فاصلهٔ بین ..... در ساقه یا شاخه نیز وجود دارد.

۱۵۰- یاخته‌های سطح بیرونی ..... به طور ..... می‌ریزند و با یاخته‌های جدید، جانشین می‌شوند.

عبارت‌های مرتبط

۱۵۱- در جدول زیر، هر یک از گزاره‌ها با یکی از واژه‌ها ارتباط منطقی دارد. شمارهٔ واژهٔ مرتبط را داخل ☐ بنویسید. *(توجه: یک واژه اضافی است.)*

واژه	گزاره
۱) پوست	☐ الف) محل اتصال برگ به ساقه یا شاخه
۲) مریستم نخستین ریشه	☐ ب) دائماً تقسیم می‌شوند.
۳) مریستم نخستین ساقه	☐ پ) مریستم نوک ریشه را در برابر آسیب‌های محیطی، حفظ می‌کند.
۴) گره	☐ ت) عمدتاً در جوانه‌ها قرار دارند.
۵) کلاهک	☐ ث) با بخش انگشتانه‌مانندی به نام کلاهک پوشیده می‌شود.
۶) مریستم	

پرسش‌های درست-نادرست

درستی یا نادرستی جملات زیر را مشخص کنید. (در جملات نادرست، زیر عبارت‌های غلط خط کشیده و درست آن‌ها را بنویسید.)

۱۵۲- پیکر گیاهان از سه سامانهٔ بافتی ساخته می‌شود. ☐ (.....)

۱۵۳- یاخته‌های مریستمی گاهی تقسیم می‌شوند و یاخته‌های مورد نیاز برای ساختن سامانه‌های بافتی را تولید می‌کنند. ☐ (.....)

۱۵۴- یاخته‌های مریستمی فاصلهٔ بین یاخته‌ای زیادی دارند. ☐ (.....)

۱۵۵- سیتوپلاسم، بیشترِ حجمِ یاختهٔ مریستمی را به خود اختصاص می‌دهد. ☐ (.....)

۱۵۶- یاخته‌های سطح بیرونی کلاهک به طور مداوم می‌ریزند. ☐ (.....)

۱۵۷- نتیجهٔ فعالیت مریستم‌های نخستین، فقط افزایش طول ساقه، شاخه و ریشه است. ☐ (.....)

پرسش‌های تصویری

۱۵۸- با توجه به شکل‌های روبه‌رو به سؤالات زیر پاسخ دهید.

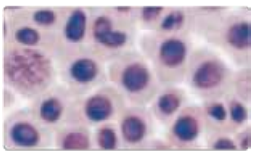
(الف)

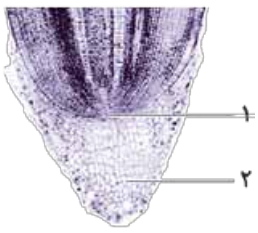

(ب)

الف) اجزای شماره‌گذاری‌شده را نام‌گذاری کنید.

۱- .....

۲- .....

ب) شکل (الف) چه یاخته‌هایی را نشان می‌دهد؟

پ) کدام شماره می‌تواند ترکیب پلی‌ساکاریدی ترشح کند؟

ت) یک وظیفه برای شمارهٔ (۱) بنویسید.

ث) این تصویر با چه نوع میکروسکوپی گرفته شده است؟

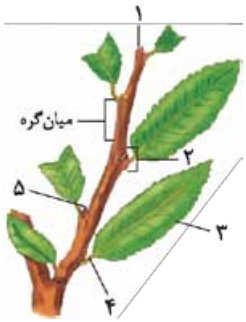

۱۵۹-

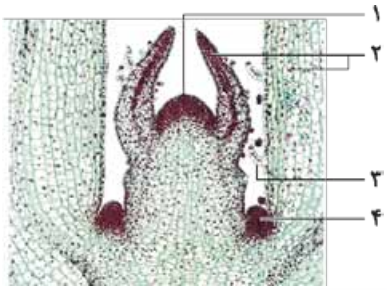

با توجه به تصویر روبه‌رو، الف) اجزای شماره‌گذاری‌شده را نام‌گذاری کنید.

۱- ..... ۲- .....

۳- ..... ۴- .....

۵- .....

ب) شمارهٔ (۴) در چه نوع گیاهانی وجود دارد؟

پ) شماره‌های (۱) و (۵) جزء کدام نوع مریستم هستند؟

۱۶۰-

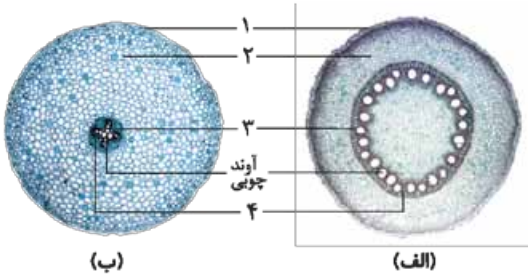

با توجه به شکل روبه‌رو، الف) اجزای شماره‌گذاری‌شده را نام‌گذاری کنید.

۱- .....

۲- .....

۳- .....

۴- .....

ب) کدام نوع مریستم در این شکل مشاهده می‌شود؟

۱۶۱-

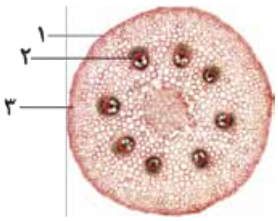

با توجه به شکل روبه‌رو، الف) این شکل چه ساختاری از گیاه را نشان می‌دهد؟

ب) اجزای شماره‌گذاری‌شده را نام‌گذاری کنید.

۱- .....

۲- .....

۳- .....

۴- .....

پ) شکل (الف) و (ب) را از نظر تک‌لپه یا دولپه بودن نام‌گذاری کنید.

۱۶۲-

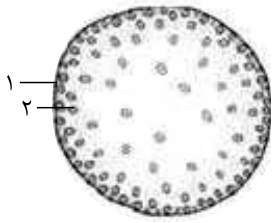

با توجه به شکل روبه‌رو، الف) اجزای شماره‌گذاری‌شده را نام‌گذاری کنید.

۱- ..... ۲- ..... ۳- .....

ب) این شکل کدام اندام گیاه را نشان می‌دهد؟

پ) شمارهٔ (۳) مربوط به کدام بافت است؟

ت) این شکل مربوط به کدام دسته از نهان‌دانگان است؟

۱۶۳- با توجه به شکل روبه‌رو، الف) این شکل کدام اندام گیاه را نشان می‌دهد؟

ب) اجزای شماره‌گذاری‌شده را نام‌گذاری کنید.

۱- ..... ۲- .....

پ) شمارهٔ (۲) مربوط به کدام بافت است؟

ت) این شکل از کدام دستهٔ نهان‌دانگان است؟

پرسش‌های تشریحی

به پرسش‌های زیر پاسخ کوتاه دهید.

۱۶۴- جوانه‌ها مجموعه‌ای از چه مواردی هستند؟

۱۶۵- جوانه‌ها را بر چه اساسی گروه‌بندی می‌کنند؟ نام این گروه‌ها را بنویسید.

به پرسش‌های زیر پاسخ کامل دهید.

۱۶۶- در مورد یاخته‌های مریستمی به سؤالات زیر پاسخ دهید.

الف) در کدام بخش‌های گیاه قرار دارند؟

ب) عملکرد آن‌ها چگونه است؟

پ) فاصلهٔ بین یاخته‌ای در این یاخته‌ها چگونه است؟

۱۶۷- در مورد کلاهک به سؤالات زیر پاسخ دهید.

الف) کلاهک چیست؟

ب) چگونه باعث نفوذ آسان ریشه به خاک می‌شود؟

پ) کدام یاخته‌های کلاهک به طور دائم می‌ریزند؟

ت) یک نقش حفاظتی برای کلاهک بنویسید.

۱۶۸- مریستم نخستین ساقه در چه بخش‌هایی از گیاه وجود دارد؟

۱۶۹- نتیجهٔ فعالیت مریستم‌های نخستین چیست؟ دو مورد را ذکر کنید.

۱۷۰- چرا لفظ «نخستین» را برای مریستم‌های نخستین ریشه و ساقه به کار می‌برند؟

۱۷۱- در مورد گیاهان تک‌لپه و دولپه به سؤالات زیر پاسخ دهید.

الف) برش عرضی ریشه در گیاهان تک‌لپه و دولپه چه تفاوت‌هایی با هم دارند؟ یک مورد را بنویسید.

ب) برش عرضی ساقه در گیاهان تک‌لپه و دولپه چه تفاوت‌هایی با هم دارند؟ یک مورد را بنویسید.

پرسش‌های چندگزینه‌ای

۱۷۲- در ساقهٔ تک‌لپه‌ای‌ها تراکم دسته‌های آوندی در زیر پوست ..... از مرکز ساقه است.

۱) کم‌تر ۲) بیشتر

۱۷۳- دسته‌های آوندی در ..... تک‌لپه‌ای‌ها و دولپه‌ای‌ها وجود دارد.

۱) ریشه ۲) ساقه

۱۷۴- کدام گزینه نادرست نیست؟

۱) ضخامت پوست در ریشهٔ دولپه‌ای‌ها بسیار بیشتر از استوانهٔ آوندی است.

۲) ضخامت پوست در ریشهٔ دولپه‌ای‌ها کم‌تر از استوانهٔ آوندی است.

۳) ضخامت پوست در ریشهٔ دولپه‌ای‌ها تقریبا برابر استوانهٔ آوندی است.

۴) ضخامت پوست در ریشهٔ دولپه‌ای‌ها برابر روپوست است.

۱۷۵- کدام گزینه درست است؟

۱) دایره‌ای که در وسط شکل برش عرضی ریشهٔ دولپه‌ای‌ها دیده می‌شود، دسته‌های آوندی نام دارد.

۲) دایره‌ای که در وسط شکل برش عرضی ریشهٔ دولپه‌ای‌ها دیده می‌شود، استوانهٔ آوندی نام دارد.

۳) دایره‌ای که در وسط شکل برش عرضی ریشهٔ دولپه‌ای‌ها دیده می‌شود، ضخامتی بیشتر از پوست دارد.

۴) دایره‌ای که در وسط شکل برش عرضی ریشهٔ تک‌لپه‌ای‌ها دیده می‌شود، فاقد پارانشیم است.

۱۷۶- نمی‌توان گفت ..... .

۱) مریستم نخستین ساقه در سه منطقه از گیاه مشاهده می‌شود

۲) جوانه‌های انتهایی و جانبی مجموعه‌ای از یاخته‌های مریستمی هستند

۳) یک وظیفهٔ جوانهٔ انتهایی تولید برگ‌های جدید در گیاه است

۴) آوندهای آبکش در ریشهٔ دولپه‌ای‌ها ستاره‌ای‌شکل است

۱۷۷- در کدام‌یک از موارد زیر دسته‌های چوب و آبکش به شکل یک دایره در بافت زمینه‌ای قرار گرفته است؟

۱) ریشهٔ تک‌لپه ۲) ریشهٔ دولپه

۳) ساقهٔ تک‌لپه ۴) ساقهٔ دولپه

۱۷۸- شکل (الف) و (ب) به ترتیب چه مواردی را نشان می‌دهند؟

۱) ساقهٔ تک‌لپه ـ ریشهٔ دولپه

۲) ریشهٔ دولپه ـ ساقهٔ تک‌لپه

۳) ساقهٔ تک‌لپه ـ ساقهٔ دولپه

۴) ریشهٔ تک‌لپه ـ ریشهٔ دولپه

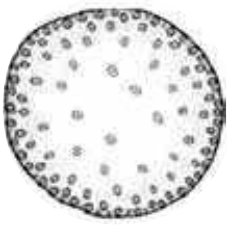

(الف)

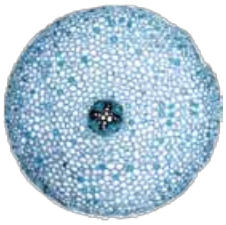

(ب)

۱۷۹- چند مورد از موارد زیر درست نیست؟

الف) کمی بالاتر از مریستم نوک ریشه یاخته‌های در حال تمایز وجود دارند.

ب) مریستم‌های نخستین فقط باعث رشد طولی گیاه می‌شوند.

پ) در ریشهٔ دولپه‌ای‌ها آوندهای آبکش لابه‌لای بازوهای آوندهای چوبی قرار گرفته‌اند.

ت) در ریشهٔ تک‌لپه‌ای‌ها آوندهای چوب و آبکش به شکل یک دایره قرار دارند.

۱) ۱ ۲) ۲ ۳) ۳ ۴) ۴

۱۸۰- در رابطه با برش‌های بافتی کدام گزینه صحیح است؟

۱) برش‌ها بعد از قرارگرفتن در محلول رنگ، بلافاصله در محلول رنگ‌بر قرار می‌گیرند.

۲) آبی متیل دیواره‌های سلولزی را به رنگ آبی درمی‌آورد.

۳) برش‌ها بعد از قرارگرفتن در محلول رنگی آبی متیل، شستشو داده می‌شوند و در کارمن زاجی قرار می‌گیرند.

۴) در آخرین مرحله، از اسید استیک به عنوان رنگ‌بر استفاده می‌شود و بلافاصله نمونه‌ها در زیر میکروسکوپ مشاهده می‌شوند.

بازهٔ آموزشی ۵

مریستم‌هایی که بعداً عمل می‌کنند (مریستم پسین)

تعریف مریستم پسین: مریستم‌هایی هستند که با تولید مداوم یاخته‌ها و بافت‌های لازم، باعث افزایش قطر یا ضخامت گیاه می‌شوند.

نقش: تشکیل ساقه‌ها و ریشه‌هایی با قطر بسیار در نهان‌دانگان دولپه‌ای

انواع

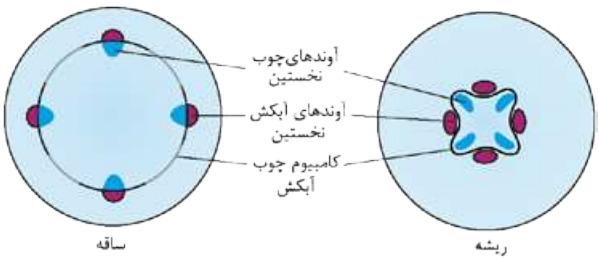

۱ کامبیوم چوب آبکش (آوندساز)

- **جایگاه:** بین آوندهای آبکش و چوب نخستین
- **نقش:** منشأ بافت‌های آوندی چوب و آبکش است ← آوندهای چوب پسین را به سمت داخل و آوندهای آبکش پسین را به سمت بیرون تولید می‌کند.
- **ویژگی:** مقدار بافت آوند چوبی که توسط کامبیوم چوب آبکش ساخته می‌شود، به مراتب بیشتر از مقدار بافت آوند آبکشی است.

کامبیوم چوب آبکش در ساقه و ریشه

۲ کامبیوم چوب‌پنبه‌ساز

- **جایگاه:** در سامانهٔ بافت زمینه‌ای ساقه و ریشه
- **نقش:** به سمت درون گیاه، یاخته‌های پارانشیمی و به سمت بیرون، یاخته‌هایی را می‌سازد که دیوارهٔ آن‌ها به تدریج چوب‌پنبه‌ای می‌شود ⟸ بافت چوب‌پنبه را می‌سازد.
- **ویژگی:** بافت چوب‌پنبه یک **بافت مُرده** است! چوب‌پنبه، ترکیبی **لیپیدی** است و نسبت به آب **نفوذناپذیر** است.

پیراپوست

- **تعریف:** مجموعاً به **کامبیوم چوب‌پنبه‌ساز** و یاخته‌های حاصل از آن (**چوب‌پنبه** + یاخته‌های پارانشیمی)، **پیراپوست** می‌گویند.
- **جایگاه:** در اندام‌های **مسن گیاه**، جانشین **روپوست** آن می‌شود.
- **ویژگی:** ۱ به علت داشتن یاخته‌های چوب‌پنبه‌ای‌شده، علاوه بر آب **نسبت به گازها** نیز نفوذناپذیر است. ۲ بافت‌های زیر پیراپوست زنده‌اند و برای زنده‌ماندن به اکسیژن نیاز دارند ⟸ مناطقی به نام **عدسک** در پیراپوست ایجاد می‌شود که در آن‌جا یاخته‌ها از هم فاصله دارند و امکان تبادل گازها را فراهم می‌کنند.

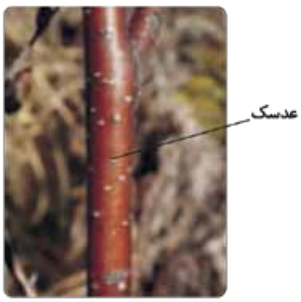

الف) عدسک به صورت برآمدگی در سطح اندام مشاهده می‌شود.

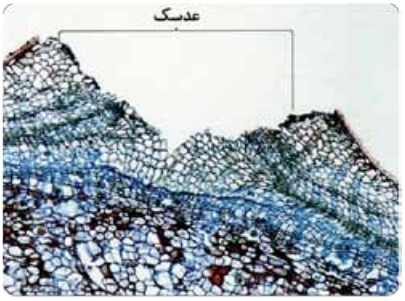

ب) عدسک در مشاهده با میکروسکوپ نوری

یه چیز مهم: لازم است بدانید که **پوست درخت**، مجموعه‌ای از لایه‌های بافتی است که از آوند آبکش پسین شروع می‌شود و تا سطح اندام ساقه ادامه می‌یابد، یعنی کامبیوم آوندساز، چوب پسین و چوب نخستین جزء پوست درخت به حساب نمی‌آیند! ← با کَندن پوست درخت، کامبیوم چوب آبکش در برابر آسیب‌های محیطی قرار می‌گیرد.

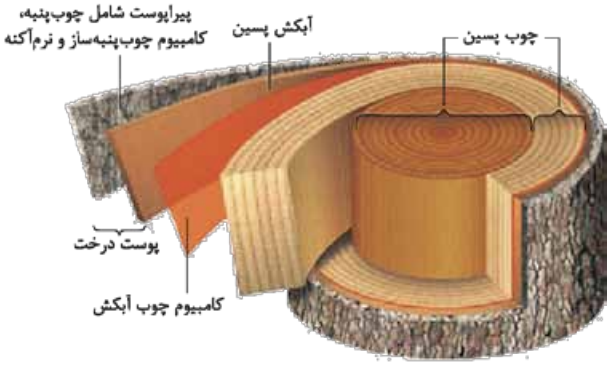

از شکل چی می‌فهمیم؟!

۱ بین دو کامبیوم چوب آبکش و چوب‌پنبه‌ساز ساقهٔ درخت، بافت آبکشی شامل آوندهای آبکش نخستین و پسین، یاخته‌های همراه و تعدادی یاخته‌های فیبر وجود دارد. ۲ تنهٔ یک درخت شامل کامبیوم چوب آبکش + لایه‌های آوند چوبی پسین + لایهٔ آوند چوب نخستین می‌شود. ۳ طبق تعریف علمی، پوست درخت شامل آبکش پسین، آبکش نخستین، پارانشیم، کامبیوم چوب‌پنبه‌ساز و چوب‌پنبه است.

برشی از ساقهٔ درخت

سازش با محیط

در مناطق خشک و کم‌آب

ویژگی‌های این مناطق: ۱ پوشش‌های گیاهی اندک ۲ تابش شدید نور خورشید و ۳ دمای بالا (به ویژه در روز)

یادمون باشه: گیاهانی می‌توانند در چنین مناطقی زندگی کنند که توانایی بالایی در جذب آب و نیز سازوکارهایی برای کاهش تبخیر آب داشته باشند.

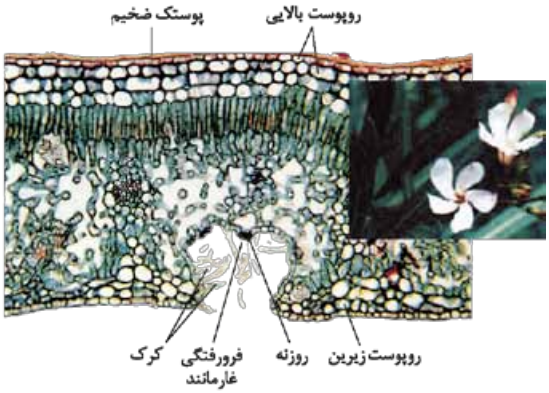

چگونگی سازش گیاهان در این مناطق: الف **ایجاد روزنه‌هایی در فرورفتگی‌های غارمانند:** در گیاه خودروی **خرزهره**، علاوه بر ضخیم‌شدن پوستک در برگ‌های آن، روزنه‌ها نیز در فرورفتگی‌هایی با تعداد کُرک فراوان قرار می‌گیرند ← کرک‌ها با به دام انداختن رطوبت هوا، اتمسفر مرطوبی در اطراف روزنه‌ها ایجاد کرده و از خروج بیش از حد آب از برگ جلوگیری می‌کنند.

ب **وجود ترکیبات پلی‌ساکاریدی در واکوئول‌های بعضی گیاهان:** این ترکیبات، مقدار فراوانی آب جذب کرده و در واکوئول‌ها ذخیره می‌شوند، سپس گیاه در دوره‌های کم‌آبی از این آب استفاده می‌کند.

روزنه‌ها در برگ خرزهره در فرورفتگی‌های غارمانند قرار دارند.

زندگی در آب

ویژگی‌های این محیط: در محیط آب یا جاهایی که زمان‌هایی از سال با آب پوشیده می‌شوند، بعضی گیاهان با مشکل کمبود اکسیژن مواجه می‌شوند.

چگونگی سازش گیاهان در این مناطق:

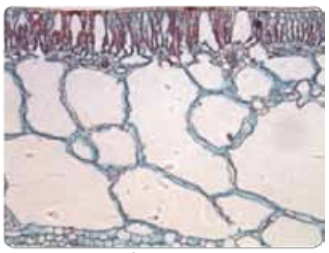

الف **ایجاد بافت پارانشیم هوادار در ریشه، ساقه و برگ:** یکی از سازش‌های گیاهان آبزی است.

برگ گیاهی آبزی

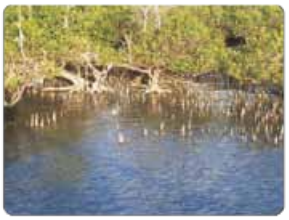

ب **ریشه‌های درختان حرّا از سطح آب بیرون می‌آیند:** این ریشه‌ها با جذب اکسیژن **مانع از مرگ ریشه‌ها** به علت کمبود اکسیژن می‌شوند ← به این نوع از ریشه‌ها **شُش‌ریشه** می‌گویند.

شش‌ریشه‌های درخت حرّا در سطح آب دیده می‌شوند.

فعالیت (صفحهٔ ۹۴ کتاب درسی)

پاسخ: الف

انواع مریستم		محل تشکیل	نقش و عملکرد
مریستم نخستین (در همهٔ نهان‌دانگان)		در جوانهٔ انتهایی ساقه/ جوانه‌های جانبی ساقه/ فاصلهٔ بین دو گره/ نزدیک به نوک ریشه	در افزایش طول و تا حدودی عرض ساقه، شاخه و ریشه تشکیل برگ و نیز ایجاد انشعاب‌های جدید ساقه و ریشه
مریستم پسین (فقط در نهان‌دانگان دولپه‌ای)	**کامبیوم چوب آبکش**	درون استوانهٔ آوندی و حد فاصل بین آوند چوبی و آبکش	مؤثر در رشد قطری ساقه و ریشه
	کامبیوم چوب‌پنبه‌ساز	درون سامانهٔ بافت زمینه‌ای	

بر عهدهٔ دانش‌آموزان عزیز

فعالیت (صفحهٔ ۹۵ کتاب درسی)

پاسخ: الف حَرّا نام درختانی است در اندازه‌های ۳ تا ۶ متری با شاخ و برگ‌های سبز و روشن که در آب‌های شور زندگی می‌کنند. نام علمی یک گونه از این درخت که به افتخار دانشمند بزرگ ایرانی **ابوعلی‌سینا** ثبت جهانی شده است، Avicennia marina می‌باشد. حرّا گیاهی است از تیرهٔ شاه‌پسند که دانهٔ آن روی درخت مادر می‌روید و نهال تولید می‌کند، سپس از درخت جدا می‌شود و داخل مرداب می‌افتد. جنگل درختان حرّا بر سطح دریا و آب‌های شور قرار دارد و این سازش با آب شور و شرایط نامناسب، از حرّا یک گیاه استثنایی به وجود آورده است.

- منطقهٔ حفاظت‌شدهٔ حرّا و تالاب بین‌المللی خورخوران، حاوی مجموعه جنگل‌های درختان سرسبز ساحلی مانگرو یا حرّا است که در حوالی جزیرهٔ قشم،، بندر پُل، بندر خمیر و جزیرهٔ هرمز در استان هرمزگان قرار دارد که آبراهه‌هایش با پرندگان زیبا و طبیعت بکر آن از مناطق توریستی و دیدنی استان هرمزگان است. این جنگل‌ها معمولاً تحت حفاظت سازمان محیط زیست قرار دارند و مجموعهٔ درختان حرّای شمال غربی قشم به دلیل اهمیت بین‌المللی‌اش به عنوان ذخیره‌گاه حرّا شناخته شده است.
- جنگل حرّا در سواحل جنوبی ایران، مهد انواع گوناگون آبزیان، پرندگان و دوزیستان است. از پرندگان آن می‌توان به مرغ ماهی‌خوار یا حواصیل، لک‌لک، مرغ سقا و مرغ دریایی و از آبزیان به خرچنگ، مار دریایی، شیلو، نوعی صدف و انواع مختلف قورباغه اشاره کرد.
- گیاه حرّا به عنوان علوفهٔ خشک برای خوراک چهارپایان مردم محلی استفاده می‌شود. بافت ساقه، تنه و ریشهٔ این درخت به گونه‌ای است که آب شور دریا را تصفیه و مواد مورد نیاز آن را جذب و بقیهٔ مواد را دفع می‌کند. شیرهٔ درون آوندهای حرّا برای بهبودی بیماری خشکی (نوعی بیماری پوستی شایع در منطقه) تأثیر زیادی دارد. در صنعت از تانن موجود در گیاه حرّا برای تولید جوهر مازو استفاده می‌شود. چسب تخته و خمیر چوب از دیگر مصارف صنعتی گیاه حرّا است.

بر عهدهٔ دانش‌آموزان عزیز

سؤال‌های امتحانی

پرسش‌های جای خالی

۱۸۱- تشکیل ساقه‌ها و ریشه‌هایی با قطر بسیار در نهان‌دانگان ..... نمی‌تواند حاصل فعالیت مریستم ..... در این گیاهان باشد.

۱۸۲- مقدار بافت آوند ..... که کامبیوم آوندساز می‌سازد، به مراتب ..... از بافت آوند آبکشی است.

۱۸۳- کامبیوم چوب‌پنبه‌ساز در سامانهٔ بافت ..... ساقه و ریشه تشکیل می‌شود، به سمت درون، یاخته‌های ..... و به سمت بیرون، یاخته‌هایی را می‌سازد که دیوارهٔ آن‌ها به تدریج ..... می‌شود.

۱۸۴- پوستک در برگ‌های خرزهره ..... است و روزنه‌های آن در فرورفتگی‌های ..... قرار می‌گیرند.

۱۸۵- بعضی گیاهان در مناطق خشک و کم‌آب ترکیب‌های ..... در ..... خود دارند.

عبارت‌های مرتبط

۱۸۶- در جدول زیر، هر یک از گزاره‌ها با یکی از واژه‌ها ارتباط منطقی دارد. شمارهٔ واژهٔ مرتبط را داخل ☐ بنویسید. *(توجه: یک واژه اضافی است.)*

واژه	گزاره
۱) کرک	☐ الف) مجموعه‌ای از لایه‌های بافتی است.
۲) پوست	☐ ب) سازگار به مناطق خشک و کم‌آب است.
۳) روپوست	☐ پ) نسبت به گازها نیز نفوذناپذیر
۴) خرزهره	☐ ت) مانع خروج بیش از حد آب از برگ می‌شود.
۵) چوب‌پنبه	☐ ث) به صورت برآمدگی در سطح اندام دیده می‌شود.
۶) عدسک	

پرسش‌های درست-نادرست

درستی یا نادرستی جملات زیر را مشخص کنید. (در جملات نادرست، زیر عبارت‌های غلط خط کشیده و درست آن‌ها را بنویسید.)

۱۸۷- کامبیوم چوب‌پنبه‌ساز و یاخته‌های حاصل از آن در مجموع روپوست را تشکیل می‌دهند. ☐ (.....)

۱۸۸- پیراپوست و بافت‌های زیر آن مرده‌اند. ☐ (.....)

۱۸۹- با کندن پوست درخت، کامبیوم چوب‌پنبه‌ساز در برابر آسیب‌های محیطی قرار می‌گیرند. ☐ (.....)

۱۹۰- در مناطق خشک و کم‌آب پوشش گیاهی وجود ندارد. ☐ (.....)

۱۹۱- ترکیب‌های پلی‌ساکاریدی مقدار کمی آب جذب می‌کنند و سبب می‌شوند تا آب در واکوئل‌ها ذخیره شود. ☐ (.....)

۱۹۲- پارانشیم هوادار در ریشه، ساقه و برگ، یکی از سازش‌های گیاهان آبزی است. ☐ (.....)

پرسش‌های تصویری

۱۹۳-

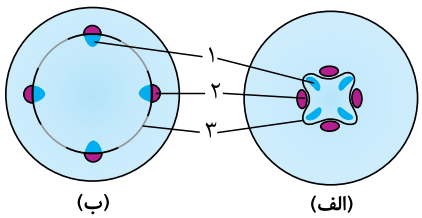

با توجه به تصویر روبه‌رو، الف) اجزای شماره‌گذاری‌شده را نام‌گذاری کنید.

۱- .....

۲- .....

۳- .....

ب) (الف) و (ب) کدام اندام‌های گیاه را نشان می‌دهند.

پ) این گیاه تک‌لپه است یا دولپه؟

۱۹۴-

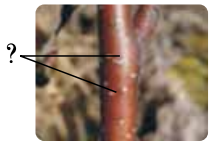

با توجه به شکل روبه‌رو، الف) علامت سؤال «؟» چه ساختاری را نشان می‌دهد؟

ب) این ساختار در کدام بخش گیاه مشاهده می‌شود؟

۱۹۵-

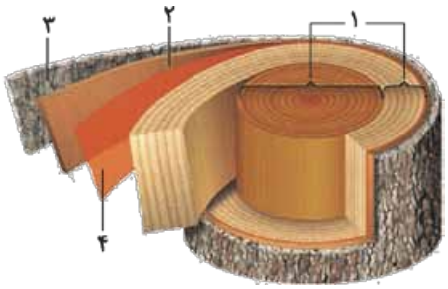

با توجه به شکل روبه‌رو، الف) اجزای شماره‌گذاری‌شده را نام‌گذاری کنید.

۱- .....

۲- .....

۳- .....

۴- .....

ب) این گیاه تک‌لپه‌ای است یا دولپه‌ای؟

پ) کدام شماره یا شماره‌ها پوست را نشان می‌دهند؟

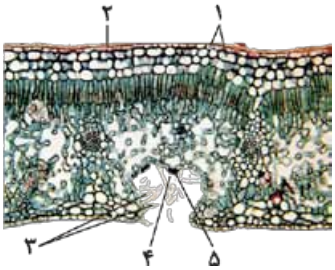

۱۹۶- با توجه به شکل روبه‌رو، الف) اجزای شماره‌گذاری‌شده را نام‌گذاری کنید.

۱- .....

۲- .....

۳- .....

۴- .....

۵- .....

ب) یک وظیفه برای شمارهٔ (۳) بنویسید.

پ) جنس شمارهٔ (۲) از چیست؟

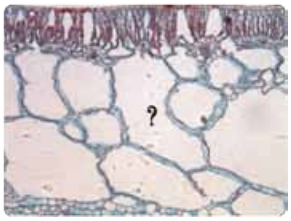

۱۹۷- با توجه به شکل روبه‌رو، الف) این شکل بیانگر چیست؟

ب) در چه گیاهانی وجود دارد؟

پ) این نوع ساختار چه مشکلی را می‌تواند برطرف کند؟

ت) علامت سؤال «؟» را در این شکل نام‌گذاری کنید.

پرسش‌های تشریحی

به پرسش‌های زیر پاسخ کوتاه دهید.

۱۹۸- مریستم پسین را تعریف کنید.

۱۹۹- پیراپوست در چه اندام‌هایی جانشین روپوست می‌شود؟

به پرسش‌های زیر پاسخ کامل دهید.

۲۰۰- به سؤالات زیر در مورد درختان حرّا پاسخ دهید.

الف) این درختان با چه مشکلی مواجه هستند؟

ب) درختان حرّا برای مقابله با مشکلشان، چه سازگاری دارند؟

پ) اندامی که این سازگاری را ایجاد می‌کند، چه نام دارد؟

۲۰۱- در مورد کامبیوم آوندساز به سؤالات زیر پاسخ دهید.

الف) منشأ چه بافت‌هایی است؟

ب) این کامبیوم در کجا تشکیل می‌شود؟

پ) به سمت داخل و بیرون چه بافت‌هایی را می‌سازد؟

۲۰۲- گیاه در دوره‌های کم‌آبی در مناطق خشک و کم‌آب چگونه عمل می‌کند؟

۲۰۳- در مورد گیاه خرزهره به سؤالات زیر پاسخ دهید.

الف) این گیاه در چه مناطقی رشد می‌کند؟

ب) روزنه‌های آن چگونه قرار گرفته‌اند؟

پ) در گیاه خرزهره چه سازگاری‌هایی وجود دارند که مانع خروج بیش از حد آب از برگ می‌شود؟

۲۰۴- پوست درخت مجموعهٔ چه لایه‌های بافتی است؟

۲۰۵- در مورد کامبیوم چوب‌پنبه‌ساز به سؤالات زیر پاسخ دهید.

الف) این کامبیوم در چه سامانه‌ای تشکیل می‌شود؟

ب) این کامبیوم به سمت درون چه یاخته‌هایی را می‌سازد؟

پ) چگونه بافت چوب‌پنبه را تشکیل می‌دهد؟

ت) چگونه پیراپوست را تشکیل می‌دهد؟

۲۰۶- چرا پیراپوست نسبت به گازها نفوذناپذیر است؟ نیاز به اکسیژن بافت‌های زیرین چگونه برطرف می‌شود؟

پرسش‌های چندگزینه‌ای

۲۰۷- کامبیوم چوب‌پنبه‌ساز به سمت بیرون، یاخته‌هایی را می‌سازد که دیوارهٔ آن‌ها ..... چوب‌پنبه‌ای می‌شود.

۱) به تدریج ۲) سریعاً

۲۰۸- با کندن پوست درخت، کامبیوم آوندساز در برابر آسیب‌های ..... قرار می‌گیرند.

۱) محیطی ۲) درونی

۲۰۹- کدام گزینه درست است؟

۱) کامبیوم آوندساز ریشه ابتدا به صورت یک دایرهٔ کامل بین آوندهای چوب و آبکش نخستین تشکیل می‌شود.

۲) کامبیوم آوندساز ریشه به صورت ستاره بین یاخته‌های پارانشیم و چوب‌پنبه ایجاد می‌شود.

۳) یاخته‌های لیگنین‌دار نمی‌توانند فقط از فعالیت کامبیوم آوندساز حاصل شده باشند.

۴) یاخته‌های حاصل از کامبیوم آوندساز در تشکیل پوست درخت شرکت نمی‌کنند.

۲۱۰- کدام گزینه ترتیب تعدادی از لایه‌ها در یک ساقهٔ دوسالهٔ چوبی را از خارج به داخل به درستی نشان داده است؟

۱) پیراپوست ـ آبکش نخستین ـ آبکش پسین سال اول ـ آبکش پسین سال دوم ـ کامبیوم آوندساز ـ چوب سال دوم ـ چوب پسین سال اول

۲) پیراپوست ـ آبکش پسین سال دوم ـ آبکش پسین سال اول ـ آبکش نخستین ـ کامبیوم آوندساز ـ چوب نخستین

۳) پیراپوست ـ چوب نخستین ـ کامبیوم آوندساز ـ آبکش نخستین ـ آبکش پسین سال اول ـ آبکش پسین سال دوم

۴) پیراپوست ـ آبکش نخستین ـ آبکش پسین سال اول ـ آبکش پسین سال دوم ـ کامبیوم آوندساز ـ چوب سال دوم ـ چوب پسین سال اول ـ آبکش نخستین

۲۱۱- کامبیوم ..... به سمت ..... و به سمت ..... را می‌سازد.

۱) آوندساز ـ داخل بافت آبکشی ـ بیرون، بافت چوبی

۲) آوندساز ـ بیرون بافت آبکشی ـ داخل، بافت چوبی

۳) آوندساز ـ داخل فقط آوند چوبی ـ بیرون، فقط آوند آبکش

۴) چوب‌پنبه‌ساز ـ بیرون، یاخته‌های پارانشیمی ـ داخل، یاخته‌های چوب‌پنبه‌ای

۲۱۲- کدام گزینه جملهٔ مقابل را به درستی تکمیل می‌کند؟ «نمی‌توان گفت گیاه خرزهره ..... .»

۱) به کمک یاخته‌های کرک خود، اتمسفر مرطوبی را در اطراف روزنه‌هایش ایجاد می‌کنند

۲) برای زندگی در مناطق خشک سازگاری دارد

۳) در مناطق خشک و بی‌آب به صورت خودرو می‌روید

۴) دارای روپوست ضخیم است

۲۱۳- چند مورد جملهٔ مقابل را به درستی تکمیل می‌کند؟ «کامبیوم آوندساز ..... کامبیوم چوب‌پنبه‌ساز در ساخت ....., نقش دارد.»

الف) همانند ـ یاخته‌های پارانشیمی

ب) برخلاف ـ یاخته‌های با قدرت تقسیم

پ) همانند ـ یاخته‌های استحکامی

ت) برخلاف ـ یاخته‌هایی که می‌میرند

۱) یک ۲) دو ۳) سه ۴) چهار

۲۱۴-

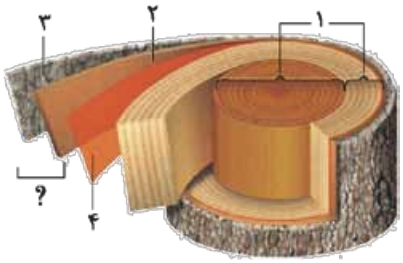

چند مورد در ارتباط با شکل روبه‌رو نادرست است؟

الف) در خارجی‌ترین لایهٔ بخش مشخص‌شده با علامت سؤال، ترکیبات لیپیدی وجود دارد.

ب) شماره‌های (۳) و (۴) می‌توانند یاخته‌های دارای لیگنین تولید کنند.

پ) شمارهٔ (۲) توانایی ایجاد یاخته‌های جدید را دارد.

ت) شماره‌های (۳) و (۴) برخلاف شمارهٔ (۱) می‌توانند یاخته‌هایی با پروتوپلاست زنده بسازند.

۱) ۱ ۲) ۲

۳) ۳ ۴) ۴

۲۱۵- می‌توان گفت عدسک ..... .

۱) فاقد یاخته‌های مرده در اطراف خود است

۲) به صورت برآمدگی در داخل اندام وجود دارد

۳) زمانی ایجاد می‌شود که سامانهٔ بافت پوششی ساقه، پیراپوست باشد

۴) یاخته‌هایی با فاصلهٔ بین یاخته‌ای کم دارد

پاسخ سؤال‌های امتحانی

۱- نهان‌دانگان ـ انرژی ـ ماده

۲- دیوارهٔ یاخته‌ای ـ سیتوپلاسم ـ هسته

۳- هسته ـ تیغهٔ میانی

۴- مواد غذایی ـ ترکیبات ـ به فراوانی

۵- واکوئول ـ رویان

۶- پروتئینی ـ رنگی

۷- ۱ ← اضافی　　۲ ← پ

۳ ← ب　　۴ ← الف

۵ ← ت　　۶ ← ث

۸- درست

۹- نادرست؛ یاخته‌های مرده مثل اسکلرانشیم یا یاخته‌های آوند چوبی فاقد واکوئول هستند.

۱۰- نادرست؛ در واکوئول ذخیره می‌شود.

۱۱- نادرست؛ در یاخته‌های زنده‌ای که دیوارهٔ پسین دارند، غشای یاخته‌ای با دیوارهٔ نخستین در تماس است.

۱۲- درست

۱۳- درست

۱۴- نادرست؛ یک واکوئول درشت دارند.

۱۵- نادرست؛ گندم و جو تک‌لپه هستند.

۱۶- الف) میکروسکوپ ابتدایی　　ب) یاخته‌های بافت چوب‌پنبه

پ) دیوارهٔ یاخته‌ای

۱۷- الف) ۱- سبزدیسه ۲- هسته ۳- واکوئول ۴- غشای واکوئول

۵- سیتوپلاسم

ب) شمارهٔ سه (واکوئول)　　پ) دیوارهٔ یاخته

ت) دو و یک (سبزدیسه)

۱۸- الف) ۱- تیغهٔ میانی ۲- هسته

ب) تقسیم یاخته و تشکیل تیغهٔ میانی

پ) تیغهٔ میانی از پکتین ساخته شده است.

۱۹- الف) دیوارهٔ یاخته‌ای

ب) ۱- دیوارهٔ پسین ۲- دیوارهٔ نخستین ۳- تیغهٔ میانی ۴- دیوارهٔ نخستین

پ) سلولز

ت) شمارهٔ دو و چهار (دیوارهٔ نخستین)

ث) شمارهٔ سه

۲۰- الف) دیوارهٔ یاخته‌ای

ب) ۱- دیوارهٔ پسین ۲- دیوارهٔ نخستین ۳- تیغهٔ میانی ۴- دیوارهٔ نخستین

پ) شمارهٔ یک (دیوارهٔ پسین)　　ت) شمارهٔ یک (دیوارهٔ پسین)

ث) شمارهٔ یک (دیوارهٔ پسین)

۲۱- الف) ۱- تیغهٔ میانی ۲- دیوارهٔ پسین ۳- دیوارهٔ نخستین ۴- پلاسمودسم

ب) الکترونی　　پ) شمارهٔ چهار

۲۲- الف) تورژسانس

ب) ۱- واکوئول ۲- کلروپلاست ۳- هسته

پ) شیرهٔ واکوئول

۲۳- الف) پلاسمولیز

ب) ۱- واکوئول ۲- کلروپلاست ۳- هسته

۲۴- الف) گلوتن　　ب) گندم و جو

۲۵- برای رشد و نمو رویان

۲۶- فشار اسمزی محیط کم است.

۲۷- حالت تورم یاخته‌ها در بافت‌های گیاهی سبب می‌شود که اندام‌های غیرچوبی، مانند برگ وگیاهان علفی استوار بمانند.

۲۸- الف) داشتن کلروپلاست و دیوارهٔ یاخته‌ای

ب) پروتوپلاست

پ) در تقسیم یاختهٔ گیاهی بعد از تقسیم هسته، لایه‌ای به نام تیغهٔ میانی تشکیل می‌شود. این لایه، سیتوپلاسم را به دو بخش تقسیم می‌کند و در نتیجه، دو یاخته ایجاد می‌شود.

۲۹- تیغهٔ میانی ـ دیوارهٔ نخستین ـ دیوارهٔ پسین

۳۰- الف) حفظ شکل یاخته‌ها، استحکام یاخته‌ها

ب) پکتین و سلولز

پ) خیر، زیرا قابلیت گسترش و کشش دارد و همراه با رشد پروتوپلاست و اضافه‌شدن ترکیبات سازندهٔ دیواره، اندازهٔ آن نیز افزایش می‌یابد.

۳۱- الف) در بعضی یاخته‌های گیاهی، لایه‌های دیگری نیز ساخته می‌شود که به مجموع آن‌ها دیوارهٔ پسین می‌گویند.

ب) بیشتر ـ رشته‌های سلولزی هر لایه از دیوارهٔ پسین با هم موازی و با لایهٔ دیگر زاویه‌دار است. تعداد لایه‌های دیوارهٔ پسین بیشتر است.

پ) دارای سه لایه است که ضخامت لایهٔ وسطی بیشتر است. رشته‌های سلولزی در هر لایه با هم موازی هستند. رشته‌های هر لایه با لایهٔ دیگر زاویه‌دار است.

۳۲- الف) مشاهدهٔ بافت‌های گیاهی با میکروسکوپ الکترونی نشان می‌دهد که کانال‌های میان‌یاخته‌ای از یاخته‌ای به یاختهٔ دیگر کشیده شده‌اند. به این کانال‌ها، پلاسمودسم می‌گویند.

ب) در لان‌ها

۳۳- لان به منطقه‌ای گفته می‌شود که دیوارهٔ یاخته‌ای در آن‌جا نازک مانده است.

۳۴- وقتی آب در محیط بیشتر از مقدار آن در یاخته باشد، آب وارد یاخته می‌شود؛ در نتیجه پروتوپلاست حجیم و به دیواره فشار وارد می‌کند. در این حالت واکوئل‌ها پرآب و حجیم‌اند. یاخته در این وضعیت در حالت تورژسانس یا تورم است.

۳۵- الف) اگر به هر علتی آب کم باشد، پروتوپلاست جمع می‌شود و از دیواره فاصله می‌گیرد. این وضعیت، پلاسمولیز نامیده می‌شود.
ب) اگر پلاسمولیز طولانی‌مدت باشد، پژمردگی حتی با آبیاری فراوان نیز رفع نمی‌شود و گیاه به دنبال مرگ یاخته‌هایش، می‌میرد.

۳۶- **گزینهٔ «۱»** ریشه / فراوانی

۳۷- **گزینهٔ «۱»** متغیر

۳۸- **گزینهٔ «۱»** بیشتر

۳۹- **گزینهٔ «۴»** دیوارهٔ یاخته‌ای و کلروپلاست از تفاوت‌های یاختهٔ گیاهی و جانوری است.

۴۰- **گزینهٔ «۳»**

بررسی سایر گزینه‌ها:

۱) نادرست؛ یاخته‌های مرده فاقد پروتوپلاست هستند.
۲) نادرست؛ برای اولین بار دیوارهٔ یاخته‌ای در بافت چوب‌پنبه مشاهده شد.
۴) نادرست؛ پکتین هم در تیغهٔ میانی و هم در دیوارهٔ نخستین وجود دارد.

۴۱- **گزینهٔ «۲»**

بررسی سایر گزینه‌ها:

۱) نادرست؛ دیوارهٔ پسین نزدیک‌ترین لایه به غشای یاخته‌ای است.
۳) نادرست؛ در هر لایهٔ دیوارهٔ پسین، رشته‌های سلولزی با هم موازی هستند.
۴) نادرست؛ در برخی یاخته‌های گیاهی دیوارهٔ پسین تشکیل می‌شود.

۴۲- **گزینهٔ «۲»** در محل لان، دیوارهٔ پسین وجود ندارد.

۴۳- **گزینهٔ «۲»** موارد (الف) و (پ)، این عبارت را به شکل درستی تکمیل می‌کنند.

بررسی تک تک موارد:

الف) درست؛ یاخته‌هایی که دیوارهٔ پسین تشکیل نمی‌دهند نیز لان دارند.
ب) نادرست؛ می‌توان گفت لان‌های یک یاخته، روبه‌روی لان‌های یاختهٔ مجاور قرار می‌گیرند.
پ) درست؛ نمی‌توان گفت یاخته‌های مرده فاقد کانال‌های پلاسمودسمی هستند. در واقع کانال را دارند ولی فاقد پلاسمودسم هستند.
ت) نادرست؛ می‌توان گفت دیوارهٔ پسین بین غشای یاخته‌ای و دیوارهٔ نخستین ساخته می‌شود.

۴۴- **گزینهٔ «۲»** سیتوپلاسم ـ غشای یاخته‌ای ـ دیوارهٔ پسین ـ دیوارهٔ نخستین ـ تیغهٔ میانی ـ دیوارهٔ نخستین ـ دیوارهٔ پسین ـ غشای یاخته‌ای ـ سیتوپلاسم

۴۵- **گزینهٔ «۱»** دیوارهٔ پسین از سمت داخل با غشای یاخته‌ای و از سمت خارج با دیوارهٔ نخستین در تماس است.

۴۶- **گزینهٔ «۲»** پلاسمولیز وزن گیاه را کاهش و تورژسانس آن را افزایش می‌دهد.

۴۷- **گزینهٔ «۴»** در صورتی که برگ کلم بیش از چند دقیقه در آب معمولی قرار گیرد، درجهٔ کمی از پلاسمولیز را نشان می‌دهد ولی قراردادن آن در آب جوش نفوذپذیری غشای یاخته‌ای را از بین می‌برد و به دلیل ورود آنتوسیانین به آب رنگ آن بنفش می‌شود.

۴۸- جوانه‌های ـ جوانه‌ها- پایه‌های

۴۹- دمبرگ ـ شیره ـ شیرابه

۵۰- خوراکی ـ نشاسته

۵۱- ریشه ـ کاروتن

۵۲- ۱ ← ب ۲ ← الف
۳ ← ث ۴ ← پ
۵ ← ت ۶ ← اضافی

۵۳- نادرست؛ لاستیک برای اولین بار از شیرابهٔ نوعی درخت ساخته شد.

۵۴- درست

۵۵- درست

۵۶- درست

۵۷- درست

۵۸- الف) اندامک نشادیسه ب) نشاسته

۵۹- الف) کروموپلاست ب) کاروتنوئید

۶۰- الف) کلروپلاست ب) سبزینه

۶۱- الف) روناس
ب) تولید رنگ‌های شیمیایی برای رنگ‌آمیزی الیاف فرش

۶۲- الف) ۱- گل محمدی ۲- نعنا
ب) ترکیبات معطر و دارویی

۶۳- الف) انجیر ـ شیرابه‌ای که از محل بریده‌شدن میوهٔ تازه خارج می‌شود.
ب) خشخاش ـ شیرابه‌ای که از گیاه خارج می‌شود و حاوی آلکالوئید است.
پ) شیرابه‌ای که از نوعی درخت خارج می‌شود و برای تهیهٔ لاستیک به کار می‌رود.

۶۴- کروموپلاست به کلروپلاست تبدیل می‌شود تا مساحت بخش‌های سبز افزایش پیدا کند.

۶۵- نشادیسه یا آمیلوپلاست

۶۶- سبزینه و کاروتنوئید

۶۷- مثلاً قبل از تولید رنگ‌های شیمیایی، گیاهان از منابع اصلی تولید رنگ برای رنگ‌آمیزی الیاف بودند.

۶۸- الف) کروموپلاست (رنگ‌دیسه)
ب) آمیلوپلاست، کلروپلاست و کروموپلاست

۶۹- نشاسته در آمیلوپلاست، مواد رنگی در کروموپلاست و کلروفیل (سبزینه) در کلروپلاست

۷۰- الف) واکوئل و کروموپلاست
ب) ترکیبات پاداکسنده در پیشگیری از سرطان و نیز بهبود کارکرد مغز و اندام‌های دیگر نقش مثبتی دارند.

۷۱- الف) در زمان کاهش نور (در پاییز با کاهش طول روز)
ب) کروموپلاست
پ) افزایش می‌یابد.

۷۲- اگر دمبرگ انجیر را ببرید یا این‌که میوهٔ تازهٔ انجیر را از شاخه جدا کنید، از محل برش، شیرهٔ سفیدرنگی خارج می‌شود که به آن **شیرابه** می‌گویند؛ مثلاً تهیهٔ لاستیک

۷۳- الف) آلکالوئیدها از ترکیبات گیاهی‌اند و در شیرابهٔ بعضی گیاهان به مقدار فراوانی وجود دارند.
ب) نقش آن‌ها دفاع از گیاهان در برابر گیاه‌خواران است.
پ) آلکالوئیدها را در ساختن داروهایی مانند مسکّن‌ها، آرام‌بخش‌ها و داروهای ضدسرطان به کار می‌برند.
ت) بعضی آلکالوئیدها اعتیادآورند. امروزه مصرف مواد اعتیادآور، از معضلات بسیاری از کشورهاست که سلامت و امنیت آن‌ها را تهدید می‌کند.

۷۴- **گزینهٔ «۲»** کاروتنوئید / رنگ‌دیسه

۷۵- **گزینهٔ «۱»** چند نوع / فراوانی

۷۶- **گزینهٔ «۲»** ریشه / فراوانی

۷۷- **گزینهٔ «۴»**

بررسی سایر گزینه‌ها:
۱) نادرست؛ آنتوسیانین یکی از ترکیبات رنگی است که در واکوئول ذخیره می‌شود.
۲) نادرست؛ در آمیلوپلاست نشاسته وجود دارد.
۳) نادرست؛ **آنتوسیانین** یکی از ترکیبات رنگی است که در واکوئول ذخیره می‌شود. در آمیلوپلاست نشاسته وجود دارد.

۷۸- **گزینهٔ «۳»** محلول لوگول حاوی ید بوده و معرف نشاسته است. در صورتی که این محلول روی ماده‌ای که نشاسته دارد، اضافه شود، تغییر رنگ می‌دهد و آبی می‌شود.

۷۹- **گزینهٔ «۲»**

بررسی گزینه‌ها:
۱) نادرست؛ آمیلوپلاست فاقد ترکیبات رنگی است.
۲) درست؛ کروموپلاست حاوی کاروتن در ریشهٔ هویج وجود دارد. کروموپلاست در اندام هوایی مثل برگ نیز وجود دارد.
۳) نادرست؛ لوگول معرف نشاسته است.
۴) نادرست؛ این ترکیبات در پیشگیری از سرطان نقش دارند.

۸۰- **گزینهٔ «۴»** هر چهار مورد نادرست هستند.

بررسی تک تک موارد:
الف) نادرست؛ مواد رنگی هم در واکوئول و هم در کروموپلاست وجود دارند.
ب) نادرست؛ کلروپلاست فاقد مواد رنگی است.
پ) نادرست؛ یاخته‌های مرده فاقد دیسه هستند.
ت) نادرست؛ یاخته‌های مرده دیوارهٔ نخستین دارند ولی فاقد دیسه هستند.

۸۱- **گزینهٔ «۲»** سه شکل (الف)، (ب) و (پ) به ترتیب یاخته‌های دارای کلروپلاست، کروموپلاست و آمیلوپلاست را نشان می‌دهد.
(۱) و (۳) نادرست هستند، چون یاخته‌های زنده فاقد دیوارهٔ پسین هستند.
۴) نادرست؛ شکل (پ) آمیلوپلاست را نشان می‌دهد که فاقد مواد رنگی است.

۸۲- **گزینهٔ «۴»**

بررسی سایر گزینه‌ها:
۱) نادرست؛ در بعضی گیاهان وجود دارند.
۲) نادرست؛ لاستیک برای اولین بار از شیرابهٔ نوعی درخت ساخته شد.
۳) نادرست؛ آلکالوئیدها را در ساختن داروهایی مانند مسکّن‌ها، آرام‌بخش‌ها و داروهای ضدسرطان به کار می‌برند.

۸۳- **گزینهٔ «۴»**

بررسی سایر گزینه‌ها:
۱) نادرست؛ آنتوسیانین در واکوئول وجود دارد.
۲) نادرست؛ پلاست‌ها با تغییر میزان نور می‌توانند به یکدیگر تبدیل می‌شوند. مواد رنگی موجود در کلروپلاست می‌توانند در زمان کاهش نور زیاد شوند.
۳) نادرست؛ ترکیبات رنگی در واکوئول و رنگ‌دیسه، پاداکسنده (آنتی‌اکسیدان)اند.

۸۴- ساقه‌ها ـ ریشه‌های ـ **روپوست**
۸۵- لیپیدی ـ کوتین
۸۶- برخلاف ـ سبزینه
۸۷- پارانشیمی ـ فتوسنتز
۸۸- کلانشیم ـ ضخیم
۸۹- پسین ـ لیگنین (چوب)
۹۰- نخستین ـ عرضی
۹۱- جوان ـ روپوست

۹۲- ۱ ← پ ، ۲ ← ب
۳ ← الف ، ۴ ← ث
۵ ← ت ، ۶ ← اضافی

۹۳- ۱ ← ب ، ۲ ← الف
۳ ← اضافی ، ۴ ← پ

۹۴- نادرست؛ یاخته‌های فیبر هم در سامانهٔ بافت آوندی وجود دارند.
۹۵- نادرست؛ تراکئیدها دراز هستند.
۹۶- نادرست؛ در کنار آوندهای آبکش نهان‌دانگان، یاخته‌های همراه قرار دارند.
۹۷- درست
۹۸- نادرست
۹۹- نادرست؛ یاخته‌های نگهبان روزنه برخلاف یاخته‌های دیگر روپوست، سبزینه دارند.
۱۰۰- درست
۱۰۱- نادرست؛ ریشه فاقد پوستک است.
۱۰۲- درست

۱۰۳- الف) ۱- سامانهٔ بافت پوششی ۲- ساقه ۳- سامانهٔ بافت آوندی ۴) سامانهٔ بافت زمینه‌ای ۵) کلاهک

ب) ۱- سامانهٔ بافت پوششی پ) ۳- سامانهٔ بافت آوندی

ت) ۱- سامانهٔ بافت پوششی دارای انواع یاخته‌های روپوست، نگهبان روزنه، کرک، تار کشنده، یاختهٔ ترشحی در روپوست و یاختهٔ چوب‌پنبه و چوب‌پنبه‌ساز و پارانشیم در پریدرم است.

۱۰۴- الف) ۱- پوستک ۲- روزنه ۳- یاخته‌های روپوستی ۴- یاخته‌های نگهبان روزنه

ب) ۱ و ۲ پ) برگ ت) روپوست

۱۰۵- الف) ۱- یاختهٔ روپوست ۲- یاختهٔ نگهبان روزنه ۳- روزنه

ب) شمارهٔ ۲ پ) سامانهٔ بافت پوششی

۱۰۶- الف) ۱- یاختهٔ ترشحی ۲- کرک

ب) روپوست پ) برگ و ساقه

۱۰۷- الف) یاختهٔ پارانشیمی

ب) ۱- دیوارهٔ نخستین ۲- لان ۳- واکوئول ۴- کلروپلاست ۵- هسته

پ) در اندام‌های سبز گیاه

۱۰۸- الف) سامانهٔ بافت زمینه‌ای در گیاهان آبزی

ب) فاصلهٔ فراوانی بین یاخته‌های آن وجود دارد که با هوا پُر شده است.

۱۰۹- الف) یاخته‌های بافت کلانشیم

ب) ۱- دیوارهٔ نخستین ۲- لان ۳- واکوئول

پ) ضمن ایجاد استحکام سبب انعطاف‌پذیری اندام می‌شود.

۱۱۰- الف) فیبر ب) دیوارهٔ پسین

پ) بافت اسکلرانشیم

ت) از فیبرها در تولید طناب و پارچه نیز استفاده می‌کنند.

۱۱۱- الف) اسکلرئید

ب) چون دیوارهٔ پسین ضخیم و چوبی دارد.

پ) اسکلرانشیم

۱۱۲- الف) دیوارهٔ یاخته‌های آوند چوبی

ب) بافت آوند چوبی

۱۱۳- الف) ۱- صفحهٔ آبکشی ۲- یاختهٔ همراه ۳- یاختهٔ آبکش ۴- فیبر

ب) بافت اسکلرانشیم

پ) این یاخته‌ها در ترابری شیرهٔ پرورده به آوندهای آبکش کمک می‌کنند.

۱۱۴- تراکئید و عناصر آوندی

۱۱۵- شیرهٔ خام و پرورده را در سراسر گیاه جابه‌جا می‌کنند.

۱۱۶- یاخته‌های بافت اسکلرانشیم

۱۱۷- این یاخته‌ها دیوارهٔ پسین ندارند؛ اما دیوارهٔ نخستین آن‌ها ضخیم است؛ به همین علت چسب‌آکنه‌ها ضمن ایجاد استحکام، سبب انعطاف‌پذیری اندام می‌شوند.

۱۱۸- با مولکول‌های هوا

۱۱۹- ریشه

۱۲۰- الف) سه بخش

ب) سامانهٔ بافتی، زیرا هر سامانه از بافت‌ها و یاخته‌های گوناگونی تشکیل شده است.

۱۲۱- سامانهٔ بافت پوششی در اندام‌های مسنِ گیاه، **پیراپوست (پریدرم)** نامیده می‌شود.

۱۲۲- الف) گیاه را در برابر عوامل بیماری‌زا و تخریب‌گر، حفظ می‌کند.

ب) روپوست

۱۲۳- الف) روی سطح بیرونیِ یاخته‌های روپوست

ب) از ترکیبات لیپیدی مانند کوتین

پ) روپوست ـ پوستک از ورود نیش حشرات و عوامل بیماری‌زا به گیاه جلوگیری می‌کند و در حفظ گیاه در برابر سرما نیز نقش دارد. پوستک به کاهش تبخیر آب از سطح برگ کمک می‌کند.

۱۲۴- این سامانه که فضای بین روپوست و بافت آوندی را پر می‌کند از سه نوع بافت پارانشیم، کلانشیم و اسکلرانشیم تشکیل می‌شود.

۱۲۵- الف) **سامانهٔ بافت زمینه‌ای**

ب) دیوارهٔ نخستین نازک و چوبی‌نشده

پ) فتوسنتز، ترمیم و ذخیرهٔ مواد درون یاخته‌هایشان

۱۲۶- کلانشیم ـ یاخته‌های کلانشیمی معمولاً زیرِ روپوست قرار می‌گیرند.

۱۲۷- الف) فیبر و اسکلرئید

ب) به علت تشکیل ماده‌ای به نام لیگنین (چوب) چوبی شده‌اند.

۱۲۸- الف) بافت آوندی چوب و بافت آوندی آبکش

ب) شیرهٔ خام و پرورده را در سراسر گیاه جابه‌جا می‌کنند.

پ) یاخته‌های فیبر و پارانشیم

۱۲۹- چون لیگنین در دیوارهٔ یاخته‌های آوند چوبی به شکل‌های متفاوتی قرار می‌گیرد.

۱۳۰- **گزینهٔ «۱»** بیشتر

۱۳۱- **گزینهٔ «۱»** کنار / نهان‌دانگان

۱۳۲- **گزینهٔ «۱»** مرده / لیگنین

۱۳۳- **گزینهٔ «۲»** سخت‌آکنه‌ای / لیگنین

۱۳۴- **گزینهٔ «۱»** نشده / نفوذپذیرند

۱۳۵- **گزینهٔ «۱»** سراسر / پوست

۱۳۶- **گزینهٔ «۳»** تراکئید و عناصر آوندی یاخته‌هایی فاقد هسته و پروتوپلاست هستند. عناصر آوندی کوتاه و تراکئیدها دراز هستند. این لوله فاقد صفحات آبکشی است.

۱۳۷- گزینهٔ «۲»

بررسی تک تک موارد:

الف) نادرست؛ آوند چوب و آبکش در بافت زمینه‌ای نیستند.

ب) نادرست؛ فیبر و یاخته‌های آوندی دارای دیوارهٔ پسین هستند.

پ) نادرست؛ فیبر و یاخته‌های آوند چوبی مرده و یاخته‌های آوند آبکش زنده هستند.

ت) درست؛ یاخته‌های آوندی و فیبر دارای دیوارهٔ نخستین هستند.

ث) درست؛ سلولز در ساختار دیوارهٔ نخستین وجود دارد. در محل لان دیوارهٔ نخستین و تیغهٔ میانی هم وجود دارد.

۱۳۸- گزینهٔ «۴» موارد (الف)، (ب) و (پ) به ترتیب صفحات آبکش، یاختهٔ همراه و تراکئید هستند.

بررسی سایر گزینه‌ها:

۱) نادرست؛ تراکئید فاقد صفحات آبکشی است.

۲) نادرست؛ یاختهٔ آوند آبکش دارای سیتوپلاسم است.

۳) نادرست؛ یاخته‌های همراه به ترابری شیرهٔ پرورده کمک می‌کند، نه شیره‌ها.

۱۳۹- گزینهٔ «۳»

در بافت آوندی چوبی، چوب‌پنبه یا سوبرین وجود ندارد و این بافت فاقد صفحات آبکشی است، ولی این یاخته‌ها دارای چوب یا لیگنین و سلولز هستند.

۱۴۰- گزینهٔ «۳»

بررسی گزینه‌ها:

۱) نادرست؛ این جمله در مورد یاخته‌های آوند آبکش درست نیست.

۲) نادرست؛ برخی یاخته‌های پارانشیم دارای سبزینه هستند ولی کوتین ندارند. کوتین در پوستک وجود دارد.

۳) درست؛ فیبر در بافت زمینه‌ای و آوندی وجود دارد.

۴) نادرست؛ یاخته‌های کلانشیم دیوارهٔ نخستین ضخیم دارند ولی زنده هستند.

۱۴۱- گزینهٔ «۲» سطوح سازمان‌یابی در گیاهان شامل یاخته، بافت، سامانهٔ بافتی و اندام است.

بررسی سایر گزینه‌ها:

۱) درست؛ یاخته‌های پارانشیمی و کلانشیمی برخلاف یاخته‌های اسکلرانشیمی، فقط دیوارهٔ نخستین دارند و فاقد دیوارهٔ پسین‌اند.

۳) درست؛ تعداد انواع سامانه‌های بافتی نسبت به انواع بافت‌ها کم‌تر است.

۴) درست؛ می‌دانیم که یاخته‌های کرک و ترشحی، از تمایز یاخته‌های پوششی روپوست به دست می‌آیند.

۱۴۲- گزینهٔ «۱» یاخته‌های بافت آوند چوبی دارای دیوارهٔ پسین و مرده هستند. این یاخته‌ها به ترابری شیرهٔ خام کمک می‌کنند. در این بافت یاخته‌های فاقد دیوارهٔ عرضی مشاهده می‌شود.

۱۴۳- گزینهٔ «۴»

بررسی گزینه‌ها:

۱) نادرست؛ می‌توان گفت یاخته‌های پارانشیم و کلانشیم در یک سامانهٔ بافتی قرار دارند.

۲) نادرست؛ می‌توان گفت بافت چسب‌آکنه برخلاف نرم‌آکنه دارای دیوارهٔ ضخیم است.

۳) نادرست؛ یاخته‌های بافت اسکلرانشیم دیوارهٔ انعطاف‌ناپذیر دارند و زنده نیستند.

۴) درست؛ نمی‌توان گفت یاخته‌های کلانشیم دارای دیوارهٔ چوبی ضخیم هستند.

۱۴۴- گزینهٔ «۴» فیبر، اسکلرئید و عناصر آوندی هر سه دارای دیوارهٔ پسین ضخیم و مرده هستند.

۱۴۵- گزینهٔ «۳» این شکل یاختهٔ کلانشیم را نشان می‌دهد. موارد (الف)، (ب) و (ت) درست هستند.

بررسی تک تک موارد:

الف) درست؛ کلانشیم با داشتن دیوارهٔ نخستین ضخیم، نقش استحکامی دارد.

ب) درست؛ یاختهٔ کلانشیم فاقد دیوارهٔ پسین و چوبی است.

پ) نادرست؛ فاقد دیوارهٔ پسین است.

ت) درست؛ این یاخته‌ها زنده و دارای فعالیت هستند.

ث) نادرست

۱۴۶- ساقه ـ ریشه

۱۴۷- پلی‌ساکاریدی ـ لزج‌شدن ـ آسان

۱۴۸- مریستمی ـ جوان

۱۴۹- جوانه‌ها ـ دو گره

۱۵۰- کلاهک ـ مداوم

۱۵۱- ۱ ← اضافی ۲ ← ث

۳ ← ت ۴ ← الف

۵ ← پ ۶ ← ب

۱۵۲- نادرست؛ پیکر گیاه آوندی از سه سامانهٔ بافتی ساخته می‌شود.

۱۵۳- نادرست؛ یاخته‌های مریستمی دائماً تقسیم می‌شوند و یاخته‌های مورد نیاز برای ساختن سامانه‌های بافتی را تولید می‌کنند.

۱۵۴- نادرست؛ یاخته‌های مریستمی به طور فشرده قرار می‌گیرند.

۱۵۵- نادرست؛ هستهٔ درشت بیشترِ حجمِ یاخته را به خود اختصاص می‌دهد.

۱۵۶- درست

۱۵۷- نادرست؛ نتیجهٔ فعالیت مریستم‌های نخستین، افزایش طول و تا حدودی عرضِ ساقه، شاخه و ریشه است.

۱۵۸- الف) ۱- مریستم نزدیک نوک ریشه ۲- کلاهک

ب- مریستمی پ- شمارهٔ دو

ت) دائماً تقسیم می‌شوند و یاخته‌های مورد نیاز برای ساختن سامانه‌های بافتی را تولید می‌کنند.

ث) میکروسکوپ نوری

۱۵۹- الف) ۱- جوانهٔ انتهایی ۲- گره ۳- پهنک برگ ۴- دمبرگ ۵- جوانهٔ جانبی
ب) دولپه ـ دمبرگ ویژگی برگ در دولپه‌ای‌هاست.
پ) مریستم نخستین ساقه
۱۶۰- الف) ۱- مریستم جوانهٔ انتهایی ۲- برگ ۳- کرک ۴- مریستم در جوانهٔ جانبی
ب) مریستم نخستین ساقه
۱۶۱- الف) برش عرضی ریشه
ب) ۱- روپوست ۲- پوست ۳- استوانهٔ آوندی ۴- آوند آبکش
پ) (الف) تک‌لپه (ب) دولپه
۱۶۲- الف) ۱- روپوست ۲- دستهٔ آوندی ۳- پوست
ب) ساقه پ) بافت زمینه‌ای
ت) دولپه‌ای‌ها
۱۶۳- الف) ساقه
ب) ۱- روپوست ۲- دستهٔ آوندی
پ) بافت آوندی ت) تک‌لپه‌ای‌ها
۱۶۴- یاخته‌های مریستم و برگ‌های بسیار جوان
۱۶۵- جوانه‌ها را براساس محلی که قرار دارند در دو گروه جوانهٔ انتهایی و جوانهٔ جانبی قرار می‌دهند.
۱۶۶- الف) در نوک ساقه و نزدیک به انتهای نوک ریشه
ب) دائماً تقسیم می‌شوند و یاخته‌های مورد نیاز برای ساختن سامانه‌های بافتی را تولید می‌کنند.
پ) فاصلهٔ بین یاخته‌ای کم است.
۱۶۷- الف) بخش انگشتانه‌مانندی است که مریستم نخستین نوک ریشه را می‌پوشاند.
ب) کلاهک ترکیب پلی‌ساکاریدی ترشح می‌کند که سبب لزج‌شدن سطح آن و در نتیجه نفوذ آسان ریشه به خاک می‌شود.
پ) یاخته‌های سطح بیرونی کلاهک به طور مداوم می‌ریزند و با یاخته‌های جدید، جانشین می‌شوند.
ت) کلاهک، مریستمِ نزدیک نوک ریشه را در برابر آسیب‌های محیطی حفظ می‌کند.
۱۶۸- عمدتاً در جوانه‌ها قرار دارند. جوانهٔ انتهایی، جوانه‌های جانبی و فواصل میان‌گره‌ای
۱۶۹- نتیجهٔ فعالیت مریستم‌های نخستین، افزایش طول و تا حدودی عرضِ ساقه، شاخه و ریشه است، هم‌چنین برگ و انشعاب‌های جدید ساقه و ریشه از فعالیت این مریستم‌ها تشکیل می‌شوند.
۱۷۰- چون با فعالیت این مریستم‌ها ساختار نخستین گیاه شکل می‌گیرد، به این مریستم‌ها، مریستم‌های نخستین می‌گویند.
۱۷۱- الف) ضخامت ناحیهٔ پوست در ریشهٔ دولپه بیشتر از ریشهٔ تک‌لپه است.
ب) در ساقهٔ تک‌لپه دسته‌های چوب و آبکش در سراسر بافت زمینه‌ای و بر روی دایره‌های هم‌مرکز پراکنده‌اند، ولی در ساقهٔ دولپه دسته‌های چوب و آبکش به شکل یک دایره در بافت زمینه‌ای قرار گرفته‌اند.

۱۷۲- **گزینهٔ «۲»** بیشتر
۱۷۳- **گزینهٔ «۲»** ساقه
۱۷۴- **گزینهٔ «۱»** با توجه به شکل‌های مربوط به برش عرضی ریشه و ساقه این گزینه درست است.
۱۷۵- **گزینهٔ «۲»** در ریشهٔ تک‌لپه‌ای‌ها و دولپه‌ای‌ها استوانهٔ آوندی و در ساقهٔ آن‌ها دسته‌های آوندی دیده می‌شوند (نادرستی گزینهٔ (۱) و درستی گزینهٔ (۲)). پوست در ریشهٔ دولپه‌ای‌ها ضخامتی بیشتر از استوانهٔ آوندی دارد (نادرستی گزینهٔ (۳)).
۱۷۶- **گزینهٔ «۴»**

بررسی سایر گزینه‌ها:

۱) نادرست؛ می‌توان گفت مریستم نخستین ساقه در سه منطقه از گیاه مشاهده می‌شود. در جوانه‌های جانبی، انتهایی و در مریستم‌های میان‌گره‌ای
۲) نادرست؛ می‌توان گفت جوانه‌های انتهایی و جانبی مجموعه‌ای از یاخته‌های مریستمی هستند.
۳) نادرست؛ می‌توان گفت یک وظیفهٔ جوانهٔ انتهایی تولید برگ‌های جدید در گیاه است.

۱۷۷- **گزینهٔ «۲»** در ریشهٔ دولپه نسبت ضخامت پوست به استوانهٔ آوندی از بقیه بیشتر است.
۱۷۸- **گزینهٔ «۱»** در ساقهٔ تک‌لپه‌ای‌ها دسته‌های آوندی بر روی دایره‌های هم‌مرکز قرار دارند و در ساختار نخستین ریشهٔ دولپه‌ای‌ها، دسته‌های آوندی چوب و آبکش به صورت یک در میان در مرکز ریشه قرار دارند.
۱۷۹- **گزینهٔ «۱»** فقط مورد (ب) نادرست است. مریستم‌های نخستین تا حدودی باعث رشد عرضی هم می‌شوند.
۱۸۰- **گزینهٔ «۳»** برای مشاهدهٔ بهتر، برش‌ها را با یک یا دو رنگ، رنگ‌آمیزی می‌کنیم. برای این کار به محلول رنگ‌بر، یا سفیدکننده، استیک اسید یک درصد (سرکهٔ سفید)، رنگ کارمن زاجی و آبی متیل نیاز داریم. برای رنگ‌آمیزی، برش‌ها را به ترتیب در هر یک از محلول‌های زیر قرار می‌دهیم.
آب‌مقطر، محلول رنگ‌بر (۱۵ تا ۲۰ دقیقه)، آب‌مقطر، استیک اسید رقیق (۱ تا ۲ دقیقه)، آب‌مقطر، آبی متیل (۱ تا ۲ دقیقه)، آب‌مقطر، کارمن زاجی (۲۰ دقیقه)، آب‌مقطر آبی متیل دیواره‌های چوبی را به رنگ آبی و کارمن زاجی دیواره‌های سلولزی را به رنگ قرمز درمی‌آورد.
۱۸۱- دولپه ـ نخستین
۱۸۲- چوب ـ بیشتر
۱۸۳- زمینه‌ای ـ پارانشیمی ـ چوب‌پنبه‌ای
۱۸۴- ضخیم ـ غارمانندی
۱۸۵- پلی‌ساکاریدی ـ واکوئول‌های
۱۸۶- ۱ ← ت ۲ ← الف
۳ ← اضافی ۴ ← ب
۵ ← پ ۶ ← ث

۱۸۷- نادرست؛ کامبیوم چوب‌پنبه‌ساز و یاخته‌های حاصل از آن در مجموع پیراپوست را تشکیل می‌دهند.

۱۸۸- نادرست؛ بافت‌های زیر آن زنده‌اند.

۱۸۹- نادرست؛ با کندن پوست درخت، کامبیوم آوندساز در برابر آسیب‌های محیطی قرار می‌گیرد.

۱۹۰- نادرست؛ در مناطق خشک و کم‌آب پوشش گیاهی کم است.

۱۹۱- نادرست؛ ترکیب‌های پلی‌ساکاریدی مقدار فراوانی آب جذب می‌کنند و سبب می‌شوند تا آب فراوانی در واکوئل‌ها ذخیره شود.

۱۹۲- درست

۱۹۳- الف) ۱- آوندهای چوب نخستین ۲- آوندهای آبکش نخستین ۳) کامبیوم آوندساز

ب) الف: ریشه ب: ساقه پ) دولپه

۱۹۴- الف) عدسک ب) پیراپوست (ساقه)

۱۹۵- الف) ۱- چوب پسین ۲- آبکش پسین ۳- پیراپوست شامل چوب‌پنبه، کامبیوم چوب‌پنبه‌ساز و نرم‌آکنه ۴) کامبیوم چوب و آبکش

ب) دولپه پ) شمارهٔ ۳

۱۹۶- الف) ۱- روپوست بالایی ۲- پوستک ضخیم ۳- کُرک ۴- فرورفتگی‌های غارمانند ۵- روزنه

ب) کرک‌ها با به دام انداختن رطوبت هوا، اتمسفر مرطوبی در اطراف روزنه‌ها ایجاد می‌کنند و مانع خروج بیش از حدِ آب از برگ می‌شوند.

پ) لیپید (کوتین)

۱۹۷- الف) برگ گیاهی آبزی که دارای حفره‌های بزرگ هواست.

ب) گیاهان آبزی

پ) مشکل کمبود اکسیژن را برطرف می‌کند و به ماندن برگ‌ها بر روی آب کمک می‌کند.

ت) هوا

۱۹۸- به مریستم‌هایی که در افزایش ضخامت نقش دارند، مریستم پسین گویند.

۱۹۹- اندام‌های مسن

۲۰۰- الف) کمبود اکسیژن

ب) پارانشیم هوادار در ریشه، ساقه و برگ، یکی از سازش‌های گیاهان آبزی است. درختان حرّا برای مقابله با کمبود اکسیژن، ریشه‌هایی دارند که از سطح آب بیرون آمده‌اند.

پ) شش‌ریشه

۲۰۱- الف) منشأ بافت‌های آوندی چوب و آبکش است.

ب) بین آوندهای آبکش و چوب نخستین تشکیل می‌شود.

پ) آوندهای چوبِ پسین را به سمت داخل و آوندهای آبکش پسین را به سمت بیرون تولید می‌کند.

۲۰۲- بعضی گیاهان در این مناطق ترکیب‌های پلی‌ساکاریدی در واکوئل‌های خود دارند. این ترکیبات مقدار فراوانی آب جذب می‌کنند و سبب می‌شوند تا آب فراوانی در واکوئل ذخیره شود. گیاه در دوره‌های کم‌آبی از این آب استفاده می‌کند.

۲۰۳- الف) مناطق خشک و کم‌آب

ب) در فرورفتگی‌های غارمانندی قرار می‌گیرند.

پ) روزنه‌های آن در فرورفتگی‌های غارمانندی قرار می‌گیرند. در این فرورفتگی‌ها تعداد فراوانی کُرک وجود دارند. این کرک‌ها با به دام انداختن رطوبت هوا، اتمسفر مرطوبی در اطراف روزنه‌ها ایجاد می‌کنند و مانع خروج بیش از حد آب از برگ می‌شوند.

۲۰۴- آن‌چه به عنوان پوست درخت می‌شناسیم، مجموعه‌ای از لایه‌های بافتی است که از آوند آبکش پسین شروع می‌شود و تا سطح اندام ادامه دارد.

۲۰۵- الف) در سامانهٔ بافت زمینه‌ای ساقه و ریشه

ب) به سمت درون، یاخته‌های پارانشیم را می‌سازد.

پ) به سمت بیرون، یاخته‌هایی را می‌سازد که دیوارهٔ آن‌ها به تدریج چوب‌پنبه‌ای می‌شود و در نتیجه، بافتی به نام بافت چوب‌پنبه را تشکیل می‌دهند.

ت) کامبیوم چوب‌پنبه‌ساز و یاخته‌های حاصل از آن، در مجموع پیراپوست را تشکیل می‌دهند.

۲۰۶- به علت داشتن یاخته‌های چوب‌پنبه‌ای، بافت‌های زیرِ پیراپوست زنده‌اند و برای زنده‌ماندن به اکسیژن نیاز دارند؛ به همین علت در پیراپوست مناطقی به نام عدسک ایجاد می‌شود که در این مناطق یاخته‌ها از هم فاصله دارند و امکان تبادل را مهیا می‌کنند.

۲۰۷- **گزینهٔ «۱»** به تدریج

۲۰۸- **گزینهٔ «۱»** محیطی

۲۰۹- **گزینهٔ «۳»** یاخته‌های لیگنین‌دار مانند آوند چوب اولیه، حاصل فعالیت کامبیوم چوب آبکش (آوندساز) نیستند.

بررسی سایر گزینه‌ها:

۱) نادرست؛ کامبیوم آوندساز ریشه ابتدا به صورت یک ستاره بین آوندهای چوب و آبکش نخستین تشکیل می‌شود.

۲) نادرست

۴) نادرست؛ در پوست درخت آوند آبکش وجود دارد که حاصل کامبیوم آوندساز است.

۲۱۰- **گزینهٔ «۱»** کامبیوم چوب آبکش (آوندساز) به سمت خارج آوند آبکش و به سمت داخل آوند چوب را می‌سازد. در سال دوم یاخته‌های چوب و آبکش پسین سال دوم ساخته می‌شود که جدیدتر بوده و به کامبیوم چوب آبکش (آوندساز) نزدیک‌تر است (نادرستی گزینه‌های (۲) و (۳)).

۲۱۱- **گزینهٔ «۲»** کامبیوم آوندساز به سمت داخل فقط آوند چوب نمی‌سازد بلکه بافت چوبی و به سمت خارج بافت آبکشی را ایجاد می‌کند. چوب‌پنبه‌ساز به سمت بیرون، یاخته‌های چوب‌پنبه‌ای و به سمت داخل، یاخته‌های پارانشیمی را می‌سازد.

۲۱۲- گزینهٔ «۴»

بررسی گزینه‌ها:

۱) نادرست؛ می‌توان گفت گیاه خرزهره به کمک یاخته‌های کرک، اتمسفر مرطوب در اطراف روزنه‌ها ایجاد می‌کنند.

۲) نادرست؛ می‌توان گفت گیاه خرزهره برای زندگی در مناطق خشک سازگاری دارد.

۳) نادرست؛ می‌توان گفت گیاه خرزهره در مناطق خشک و بی‌آب به صورت خودرو می‌روید.

۴) درست؛ خرزهره دارای پوستک ضخیم است نه روپوست ضخیم.

۲۱۳- گزینهٔ «۱» فقط مورد (الف) درست است.

کامبیوم آوندساز و چوب‌پنبه‌ساز هر دو یاخته‌های پارانشیمی می‌سازند که این یاخته‌ها زنده و دارای قدرت تقسیم هستند (درستی مورد (الف) و نادرستی مورد (ب))، هم‌چنین کامبیوم چوب‌پنبه‌ساز می‌تواند یاخته‌های چوب‌پنبه را بسازد و کامبیوم آوندساز هم یاخته‌های چوب را می‌سازد که هر دو می‌میرند. یاخته‌های چوب نقش استحکامی و یاخته‌های چوب‌پنبه‌ای نقش حفاظتی دارند (نادرستی موارد (پ) و (ت)).

۲۱۴- گزینهٔ «۲» موارد (الف) و (ت) درست هستند.

بررسی تک تک موارد:

الف) درست؛ در پوست درخت خارجی‌ترین لایهٔ یاخته‌های چوب‌پنبه‌ای هستند. چوب‌پنبه‌ای‌شدن در اثر اضافه‌شدن ترکیبات لیپیدی به دیوارهٔ یاخته‌ای رخ می‌دهد.

ب) نادرست؛ شمارهٔ ۳ پیراپوست را نشان می‌دهد که فاقد چوب یا لیگنین است.

پ) نادرست؛ شمارهٔ ۲ آبکش پسین را نشان می‌دهد که توانایی ایجاد سلول جدید را ندارد.

ت) درست؛ یاخته‌های پارانشیمی دارای پروتوپلاست زنده هستند که کامبیوم آوندساز و چوب‌پنبه‌ساز هر دو قادر به تولید آن هستند. کامبیوم آوندساز قادر به تولید بافت چوب و آبکش است؛ در این بافت‌ها یاخته‌های پارانشیم یا نرم‌آکنه وجود دارند.

۲۱۵- گزینهٔ «۳» پیراپوست در اندام‌های مسن، جانشین روپوست می‌شود. پیراپوست به علت داشتن یاخته‌های چوب‌پنبه‌ای‌شده، نسبت به گازها نیز نفوذناپذیر است، در حالی که بافت‌های زیر آن زنده‌اند و برای زنده‌ماندن به اکسیژن نیاز دارند؛ به همین علت در پیراپوست مناطقی به نام عدسک با فاصلهٔ بین یاخته‌ای زیاد وجود دارند تا بتوانند اکسیژن را به بافت‌های زیرین برسانند.